Jednostavno harmonijsko gibanje i elastičnost

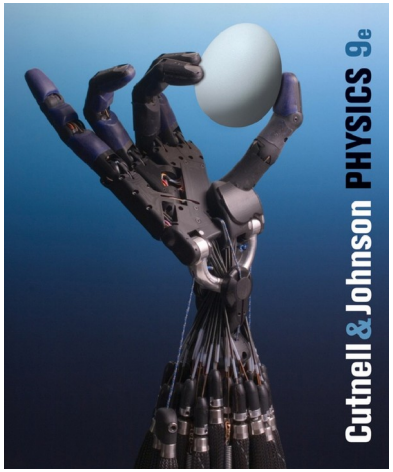

FIZIKA
PSS-GRAD
15. studenog 2023.

WILEY

Copyright © 2015 John Wiley & Sons, Inc. All rights reserved.

Što je titranje?

- vrsta gibanja
- **periodično** gibanje

periodičan
koji se ponavlja u određenim vremenskim razmacima

period T $\quad [T] = s$

frekvencija f $\quad [f] = s^{-1} = \mathrm{Hz}$

$$\boxed{f = \frac{1}{T}}$$

Primjeri titranja

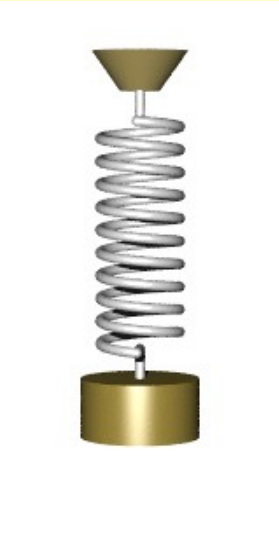

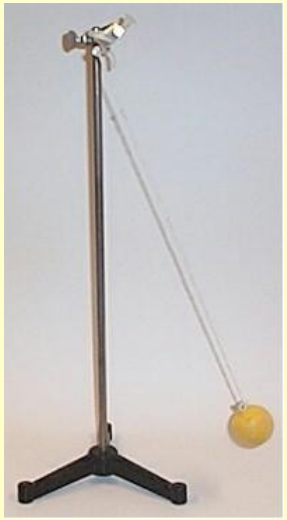

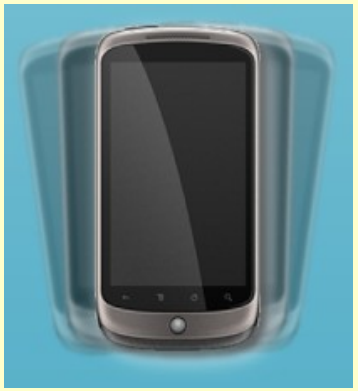

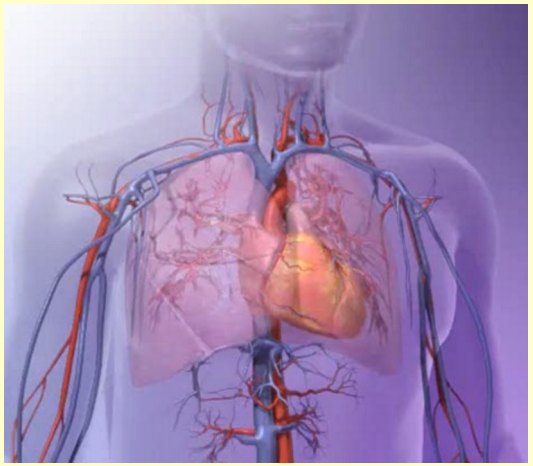

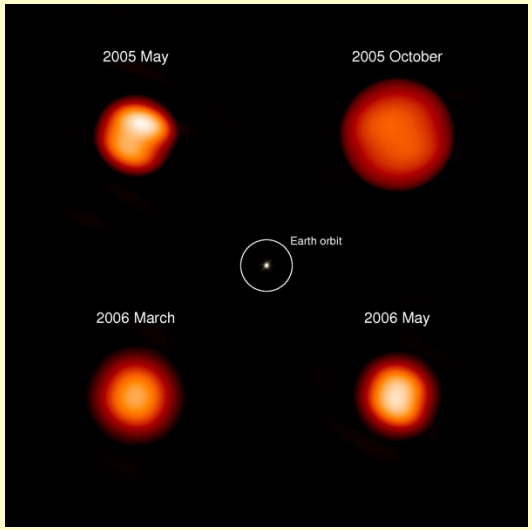

Veza titranja i gibanja po kružnici

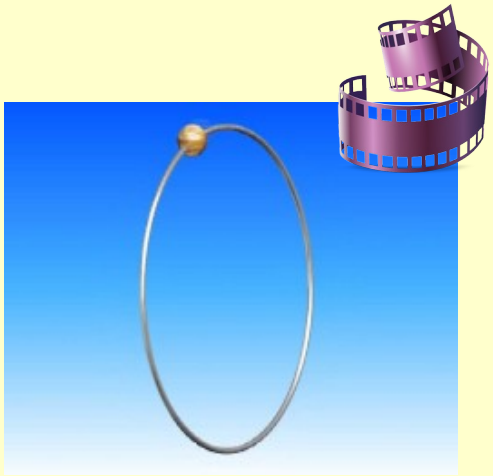

za jednoliko kruženje:

$$\omega = \frac{\Delta \varphi}{\Delta t} = \frac{2\pi}{T} = 2\pi f$$

$$v = \frac{2r\pi}{T} = \frac{2\pi}{T} r = \omega r$$

10.

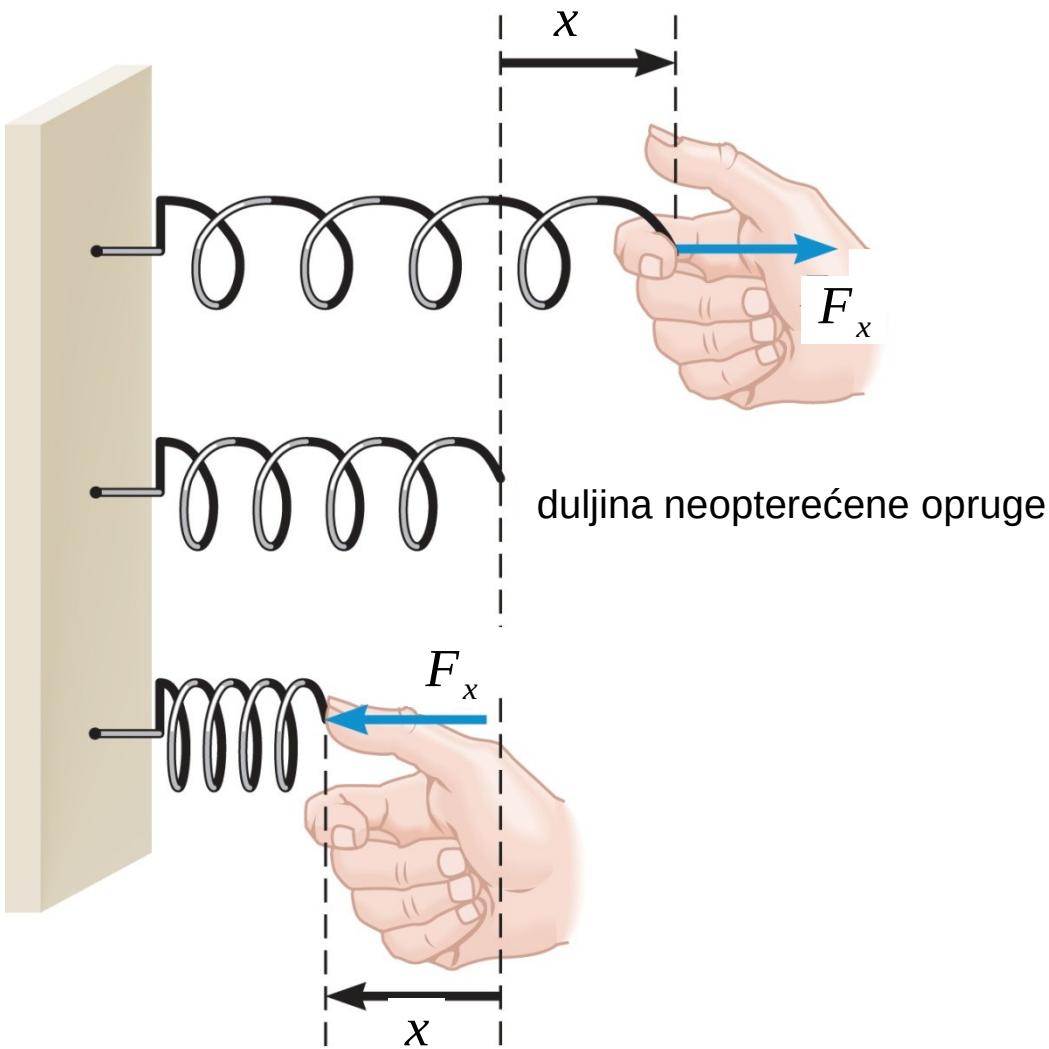

1 Idealna opruga i jednostavno harmonijsko titranje

$$F = k\,x$$

konstanta opruge

jedinica: N/m

WILEY
Copyright © 2015 John Wiley & Sons, Inc. All rights reserved.

Primjer 1 Tlakomjer za gume

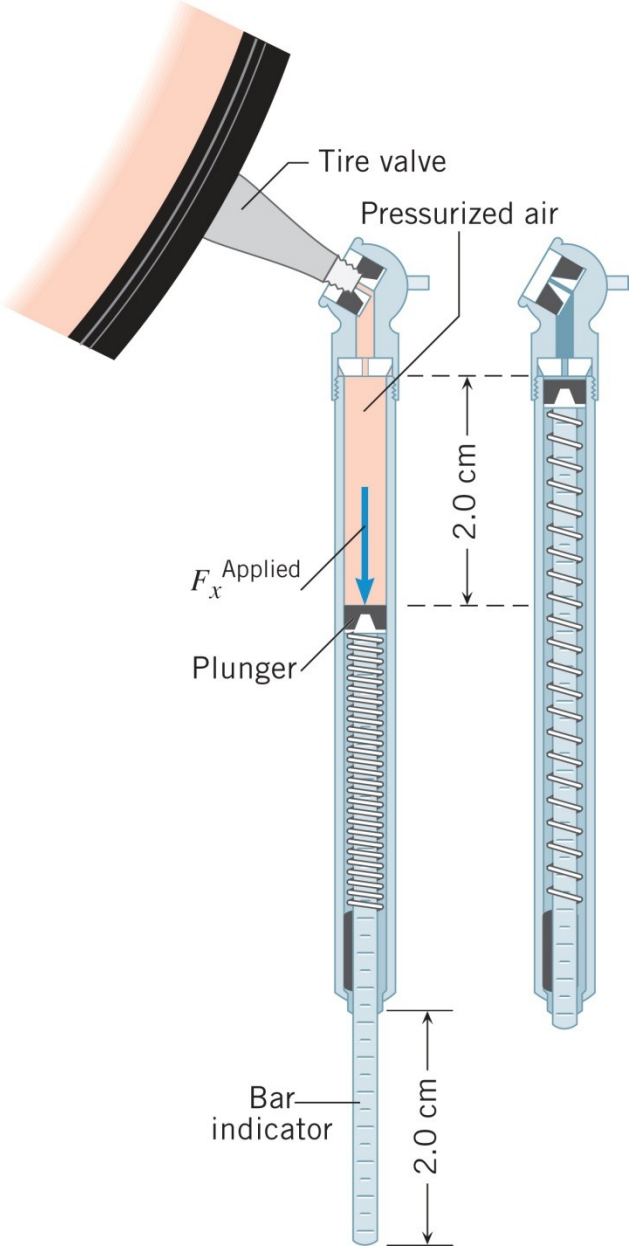

Konstanta opruge iznosi 320 N/m, a indikator tlaka produlji se za 2,0 cm. Kojom silom zrak u gumi djeluje na oprugu?

WILEY
Copyright © 2015 John Wiley & Sons, Inc. All rights reserved.

10.1 Idealna opruga i jednostavno harmonijsko titranje

$$F = k\,x$$

$$F = 320\,\mathrm{N/m} \cdot 0{,}02\,\mathrm{m}$$

$$F = 6{,}4\,\mathrm{N}$$

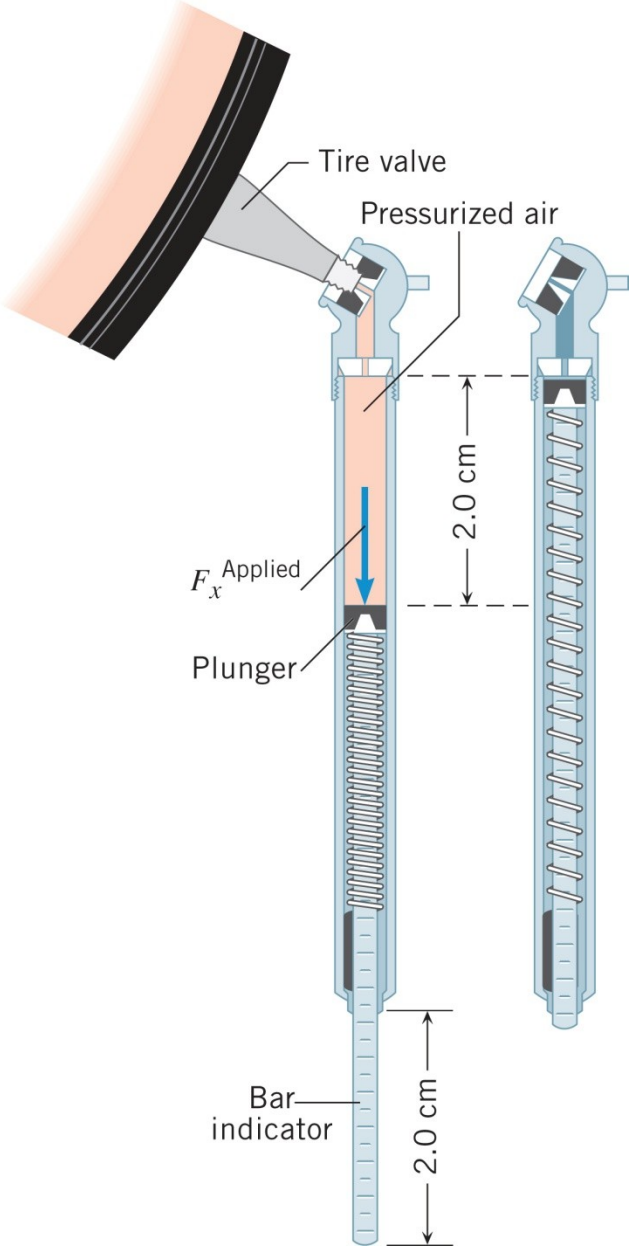

WILEY
Copyright © 2015 John Wiley & Sons, Inc. All rights reserved.

HOOKEOV ZAKON: POVRATNA SILA IDEALNE OPRUGE

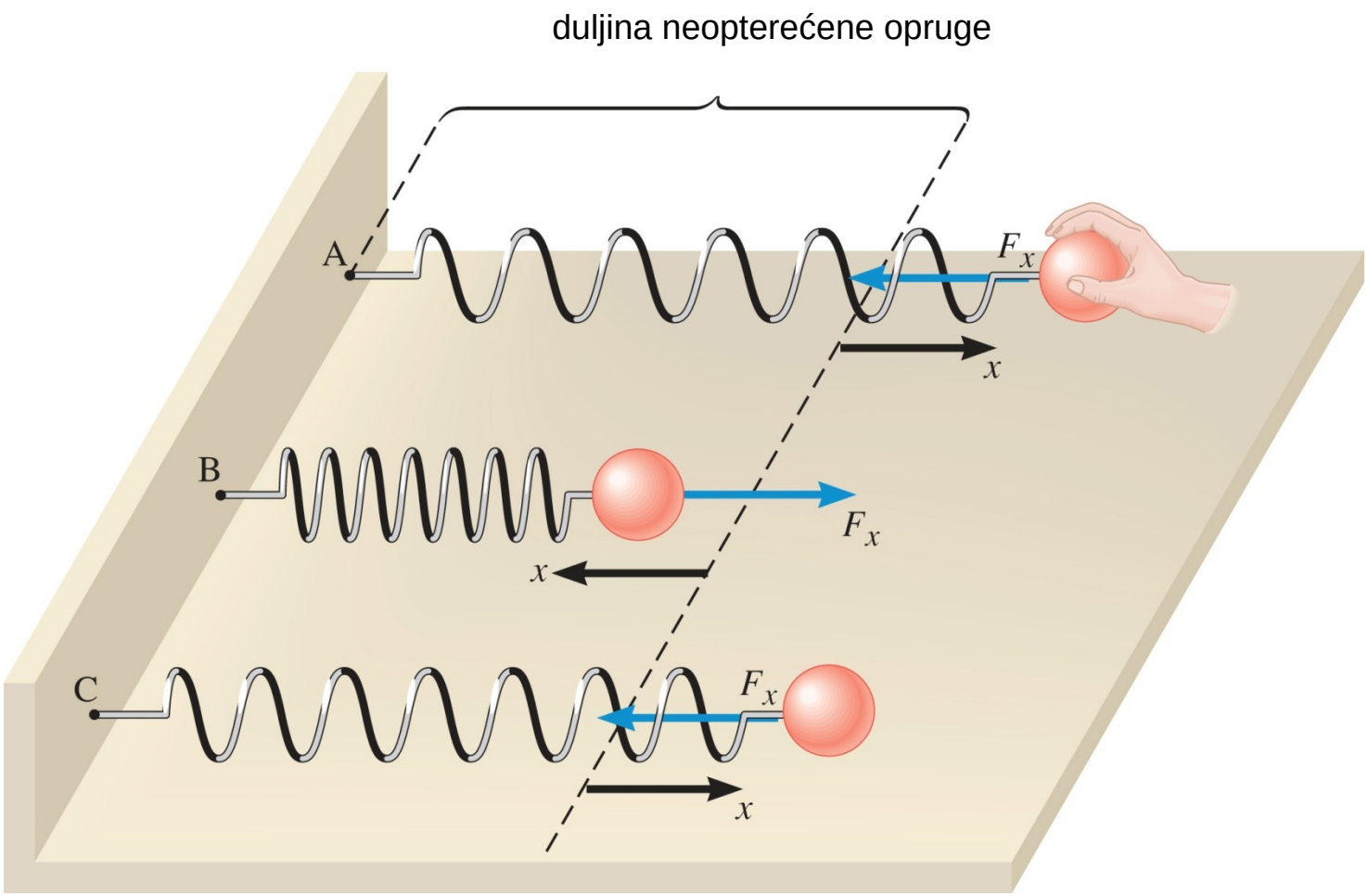

Povratna sila idealne opruge ili **elastična sila** je $F_x = -k\,x$

WILEY
Copyright © 2015 John Wiley & Sons, Inc. All rights reserved.

Harmonijsko titranje

- najjednostavnija vrsta titranja
- tijelo u ravnotežni položaj vraća **elastična sila**

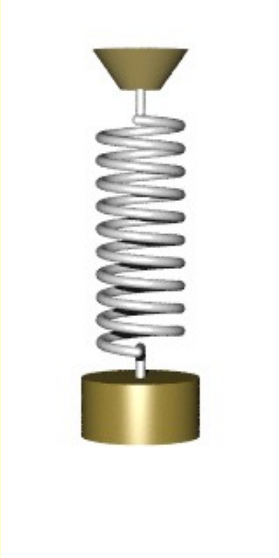

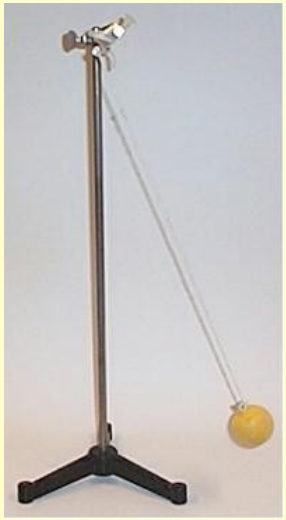

- graf otklona je **sinusoida**

10.2 Jednostavno harmonijsko gibanje i referentni krug

OTKLON

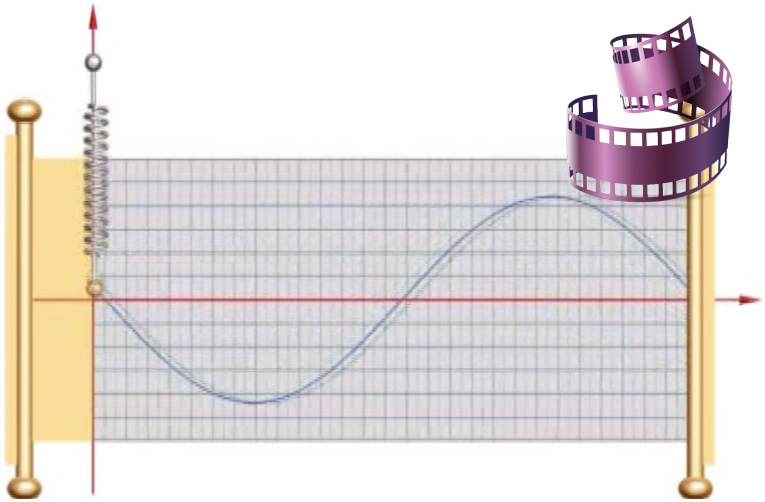

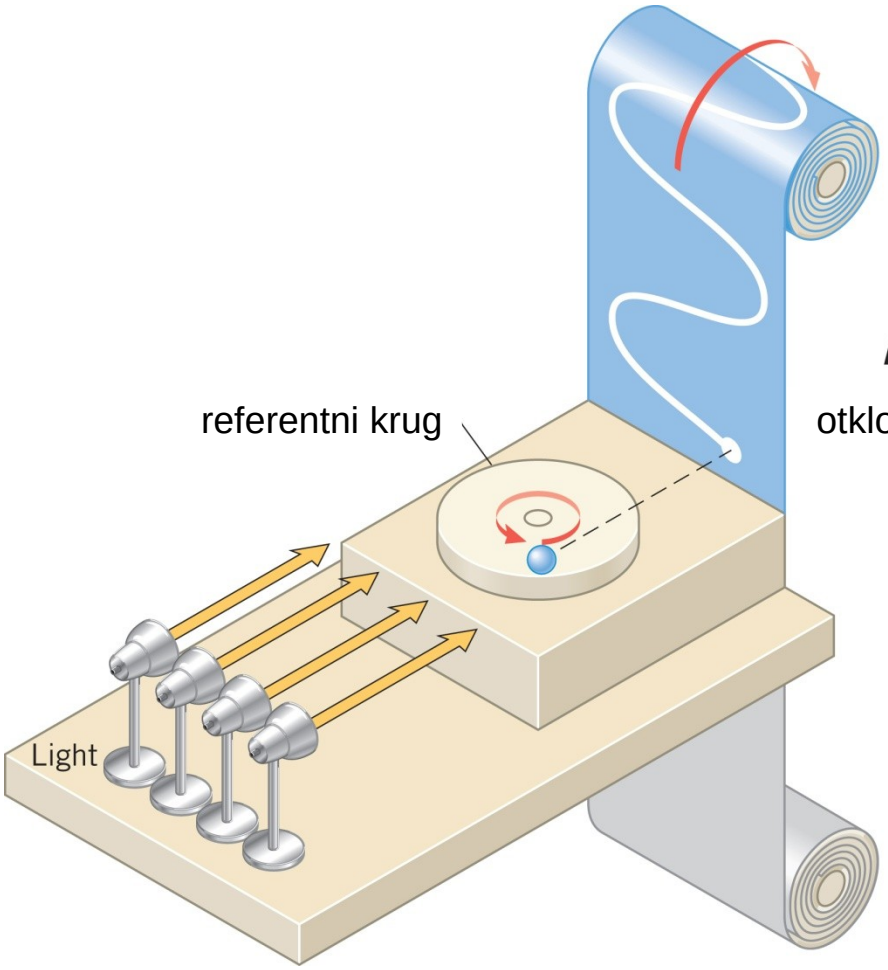

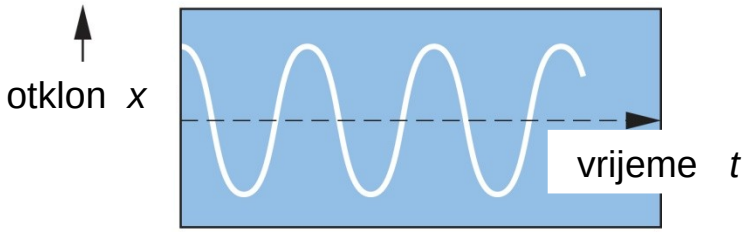

$$x = A\cos\theta = A\cos(\omega t)$$

WILEY
Copyright © 2015 John Wiley & Sons, Inc. All rights reserved.

10.2 Jednostavno harmonijsko gibanje i referentni krug

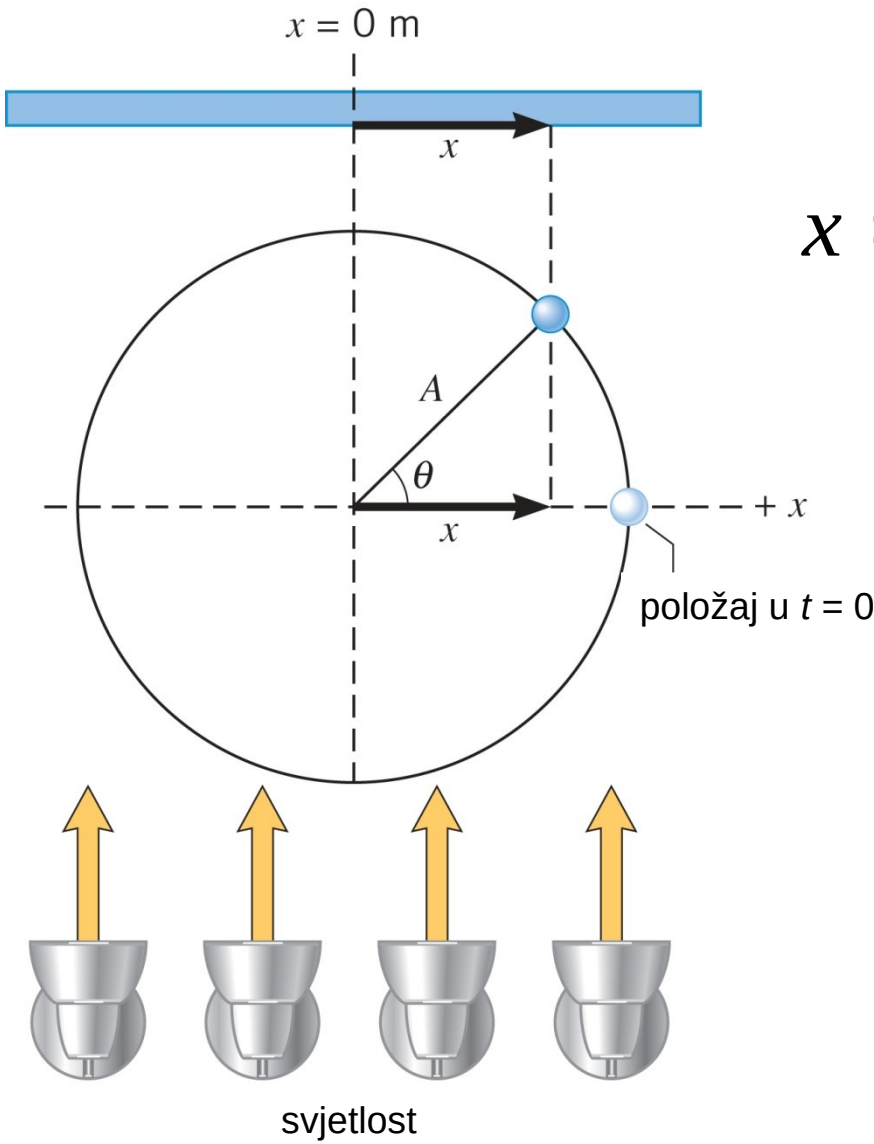

$$x = A\cos\theta = A\cos(\omega t)$$

WILEY
Copyright © 2015 John Wiley & Sons, Inc. All rights reserved.

10.2 Jednostavno harmonijsko gibanje i referentni krug

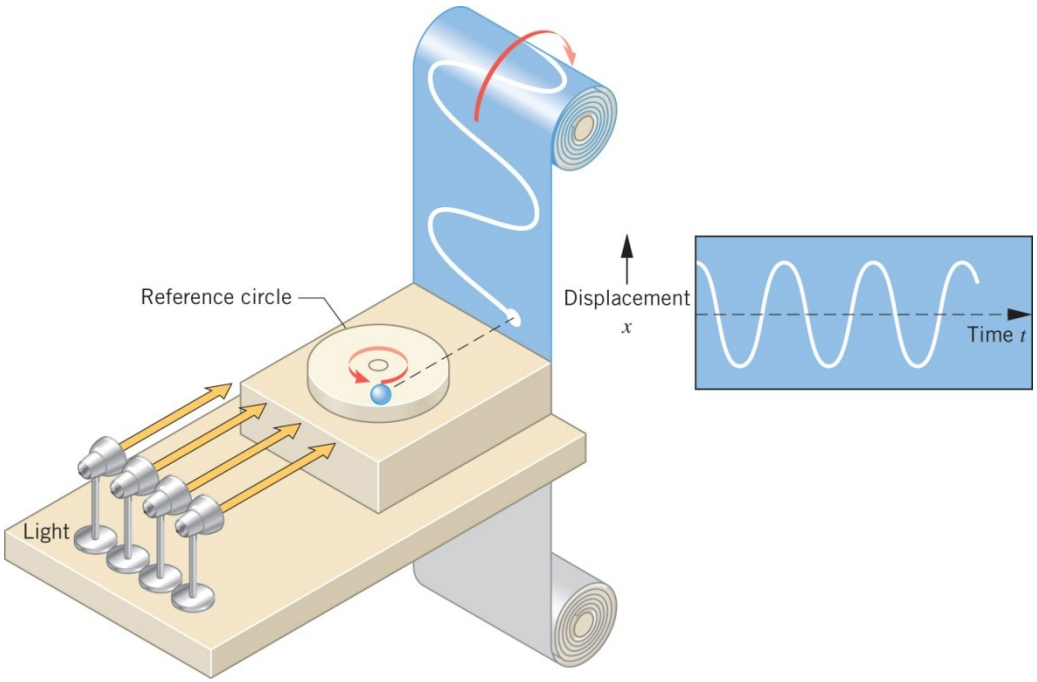

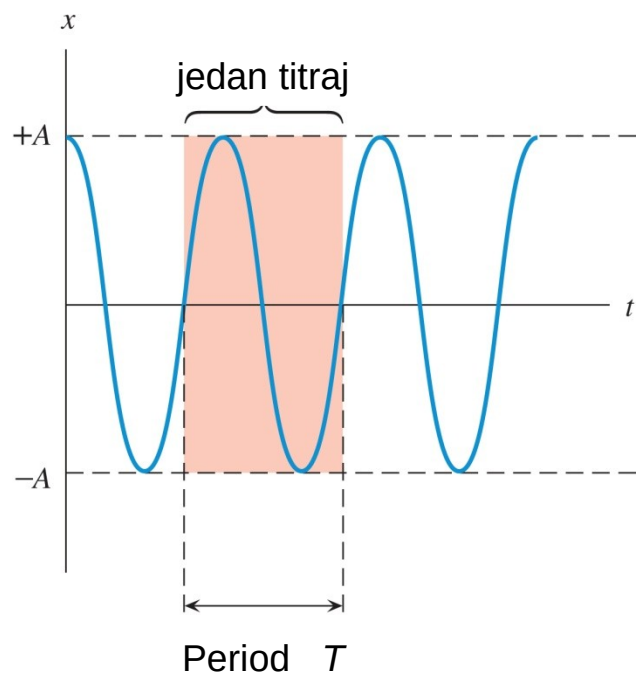

amplituda A: najveći otklon

period T: vrijeme potrebno za jedan titraj

frekvencija f: broj titraja u sekundi (mjerena u Hz)

$$f = \frac{1}{T} \qquad \omega = 2\pi f = \frac{2\pi}{T}$$

WILEY
Copyright © 2015 John Wiley & Sons, Inc. All rights reserved.

BRZINA

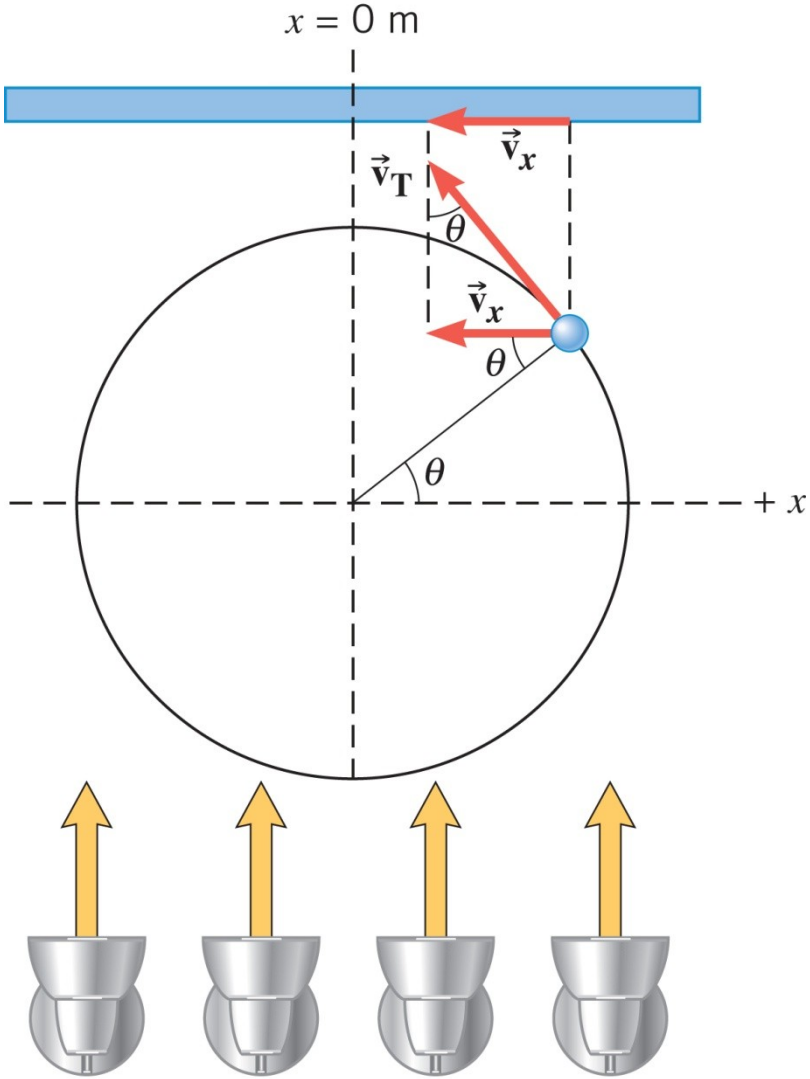

svjetlost

$$v_x = -v_T \sin\theta$$

$$v_x = -A\omega \sin(\omega t)$$

v_{max}

$$v_x = -v_{max} \sin(\omega t)$$

WILEY
Copyright © 2015 John Wiley & Sons, Inc. All rights reserved.

Primjer 3 Najveća brzina membrane zvučnika

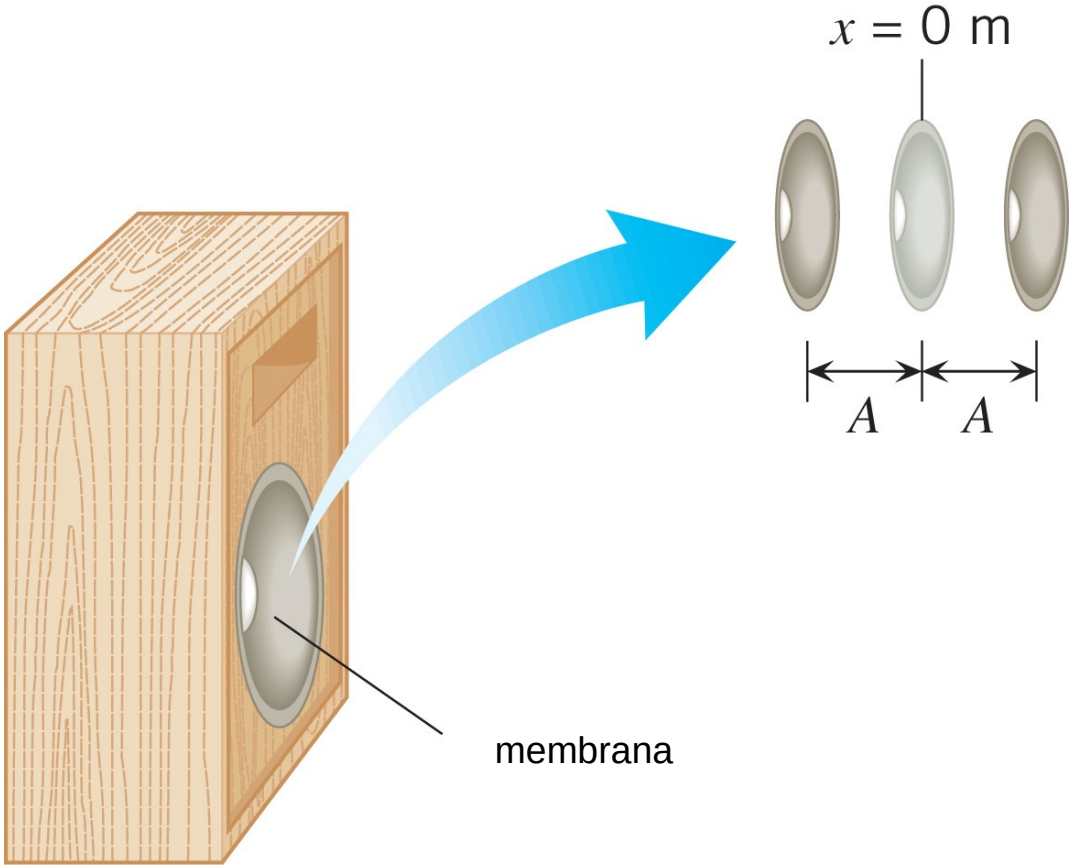

Frekvencija gibanja je 1,0 kHz a amplituda 0,20 mm.
(a) Koja je najveća brzina membrane?
(b) U kojem se dijelu gibanja ta brzina postiže?

WILEY
Copyright © 2015 John Wiley & Sons, Inc. All rights reserved.

10.2 Jednostavno harmonijsko gibanje i referentni krug

$$v_x = -A\omega \sin(\omega t)$$

v_{max}

(a)

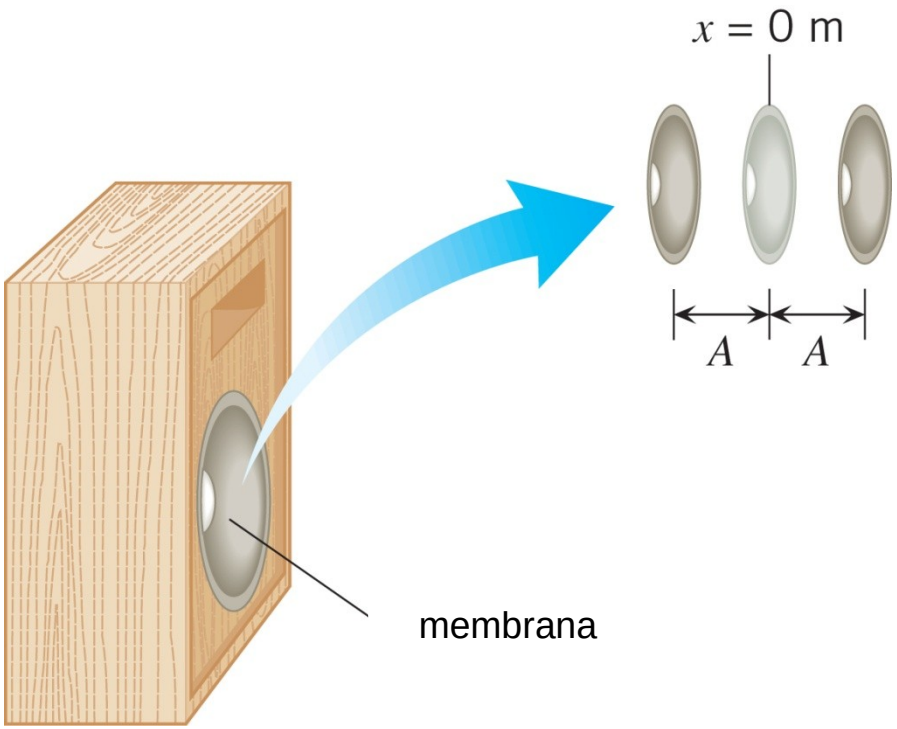

$v_{max} = A\omega = A(2\pi f) = 0{,}20 \cdot 10^{-3}\,\mathrm{m}\left(2\pi \cdot 1{,}0 \cdot 10^{3}\,\mathrm{s}^{-1}\right) = 1{,}3\,\mathrm{ms}^{-1}$

(b) Membrana postiže najveću brzinu u sredini, između krajnjih točaka gibanja.

WILEY
Copyright © 2015 John Wiley & Sons, Inc. All rights reserved.

AKCELERACIJA

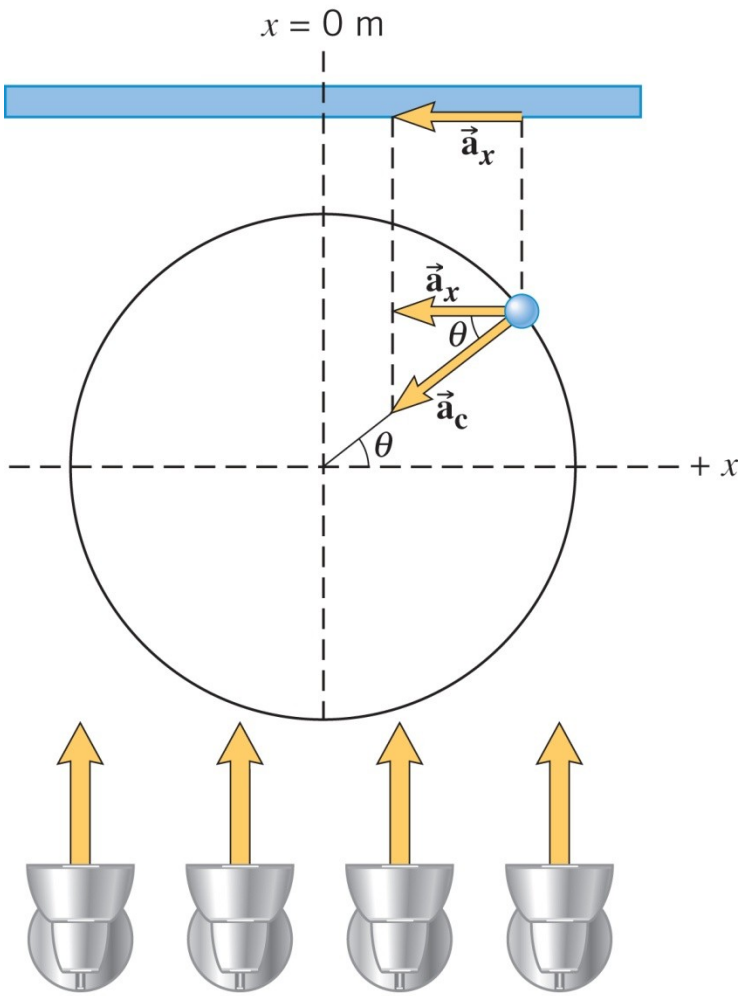

svjetlost

$$a_x = -a_c \cos\theta$$

$$a_x = -A\omega^2 \cos(\omega t)$$

a_{max}

WILEY
Copyright © 2015 John Wiley & Sons, Inc. All rights reserved.

FREKVENCIJA TITRANJA

$$x = A\cos\omega t \qquad a_x = -A\omega^2\cos\omega t$$

$$\sum F = -kx = ma_x$$

$$\Downarrow$$

$$-kA = -mA\omega^2$$

$$\Downarrow$$

$$\omega = \sqrt{\frac{k}{m}}$$

WILEY
Copyright © 2015 John Wiley & Sons, Inc. All rights reserved.

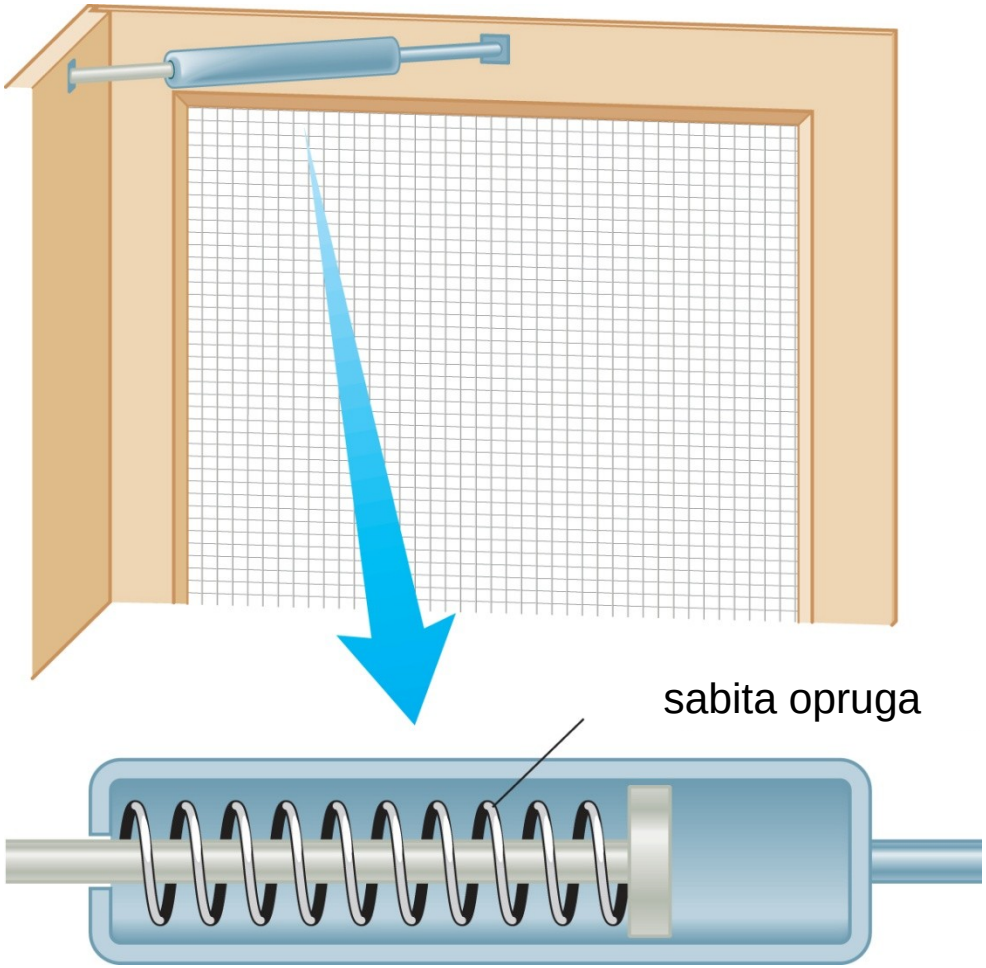

Sabita opruga može obaviti rad.

WILEY
Copyright © 2015 John Wiley & Sons, Inc. All rights reserved.

10.3 Energija i jednostavno harmonijsko gibanje

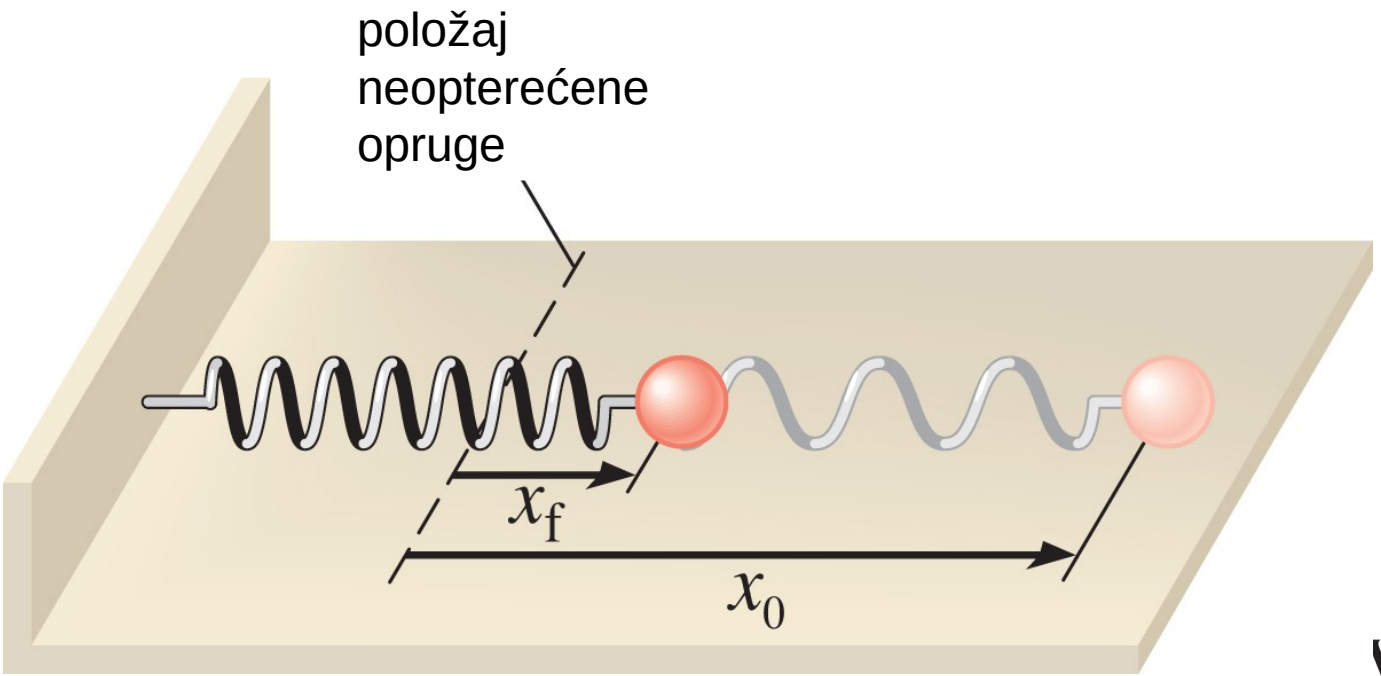

$$W_{\text{elastic}} = \overline{F}\, s = \frac{k\, x_0 + k\, x_{\text{f}}}{2} \cdot \left(x_0 - x_{\text{f}} \right)$$

$$W_{\text{elastic}} = \frac{1}{2} k\, x_0^2 - \frac{1}{2} k\, x_{\text{f}}^2$$

WILEY
Copyright © 2015 John Wiley & Sons, Inc. All rights reserved.

DEFINICIJA ELASTIČNE POTENCIJALNE ENERGIJE

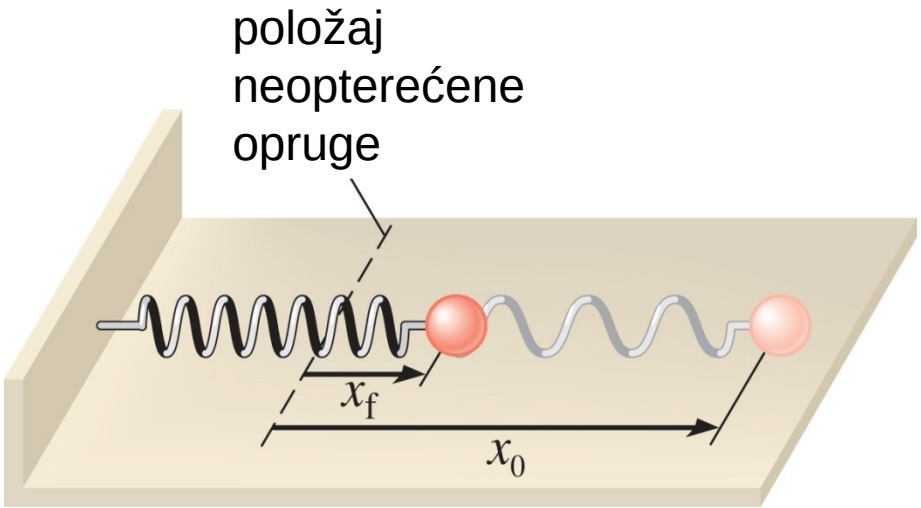

Elastična potencijelna energija je energija koju ima stisnuta ili rastegnuta opruga.

$$E_{\text{elastic}} = \frac{1}{2} k x^2$$

Jedinica SI elastične potencijelne energije: džul (J)

WILEY
Copyright © 2015 John Wiley & Sons, Inc. All rights reserved.

Primjer 8 Dodavanje mase jednostavnom harmonijskom oscilatoru

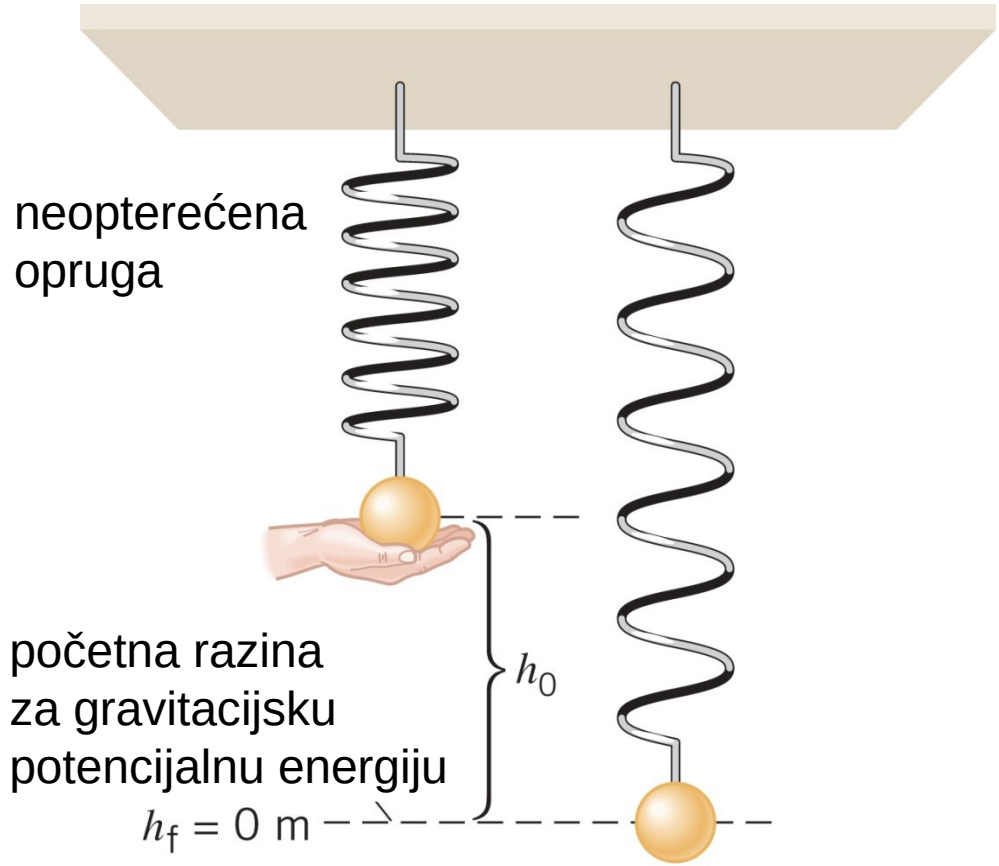

Kugla mase 0,20 kg obješena je na okomitu oprugu. Konstanta opruge je 28 N/m. Koliko se kugla spusti, nakon oslobađanja, prije nego ju opruga zaustavi?

WILEY
Copyright © 2015 John Wiley & Sons, Inc. All rights reserved.

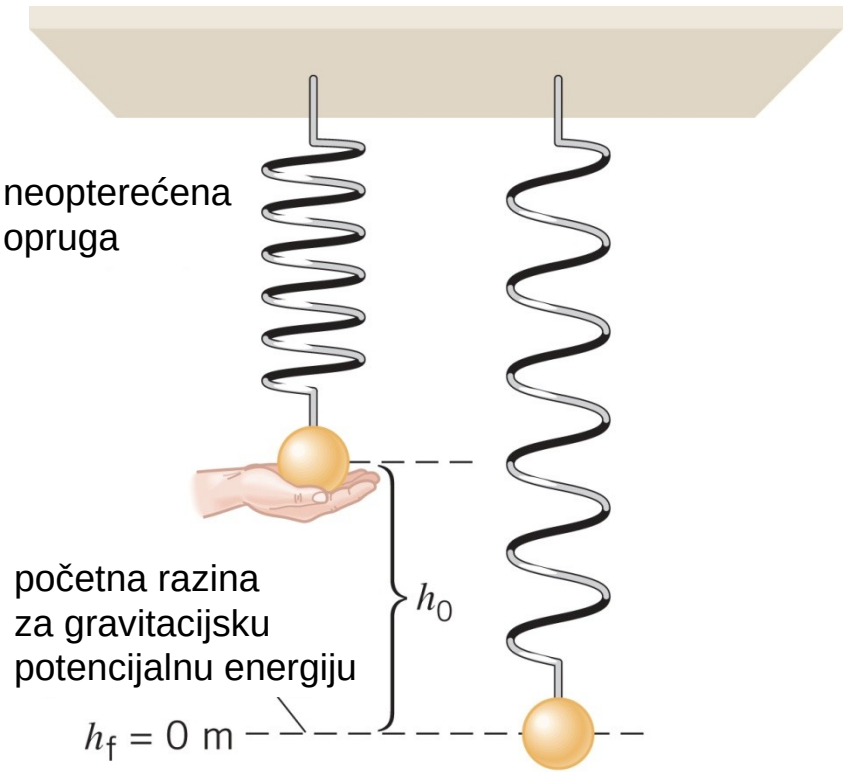

$$E_f = E_0$$

$$\cancel{\frac{1}{2}mv_f^2} + \cancel{mgh_f} + \frac{1}{2}k(h_f - h_0)^2 = \cancel{\frac{1}{2}mv_0^2} + mgh_0 + \cancel{\frac{1}{2}k(h_0 - h_0)^2}$$

$$h_0 = \frac{2mg}{k}$$

$$h_0 = \frac{2 \cdot 0{,}20\,\text{kg} \cdot 9{,}80\,\text{m/s}^2}{28\,\text{N/m}}$$

$$h_0 = 0{,}14\,\text{m}$$

WILEY
Copyright © 2015 John Wiley & Sons, Inc. All rights reserved.

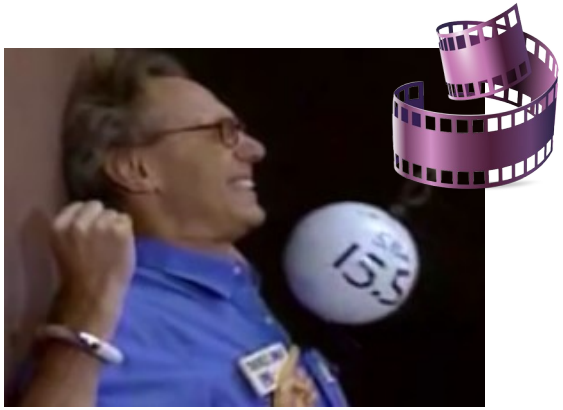

Jednostavno njihalo čini čestica
na niti zanemarive mase
pričvrščenoj u objesištu zanemarivog trenja.

$$\omega = \sqrt{\frac{g}{L}}$$ (samo za male kutove)

Fizičko njihalo:

$$\omega = \sqrt{\frac{m\,g\,L}{I}}$$ (samo za male kutove)

WILEY
Copyright © 2015 John Wiley & Sons, Inc. All rights reserved.

Primjer 10 Držanje ritma

Odredite duljinu jednostavnog njihala koje se harmonijski giba s periodom od 1,00 s.

$$\omega = \sqrt{\frac{g}{L}}$$

$$\omega = 2\pi f = \frac{2\pi}{T}$$

$$\left(\frac{2\pi}{T}\right)^2 = \left(\sqrt{\frac{g}{L}}\right)^2$$

$$L = g\left(\frac{T}{2\pi}\right)^2$$

$$L = 9{,}80\,\mathrm{ms}^{-2}\left(\frac{1{,}00\,\mathrm{s}}{2\pi}\right)^2 = 0{,}248\,\mathrm{m}$$

WILEY
Copyright © 2015 John Wiley & Sons, Inc. All rights reserved.

10.5 Prigušeno harmonijsko gibanje

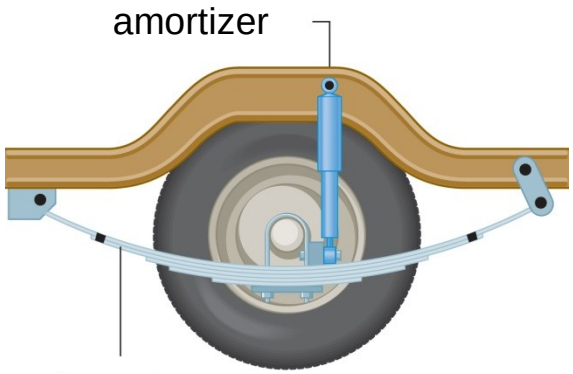

Pri jednostavnom harmonijskom gibanju, tijelo titra sa stalnom amplitudom.

U stvarnosti, uvije je prisutno trenje ili drugi mehanizam rasipanja energije pa se amplituda s vremenom smanjuje.

Takvo gibanje nazivamo ***prigušenim harmonijskim gibanjem***.

(a)

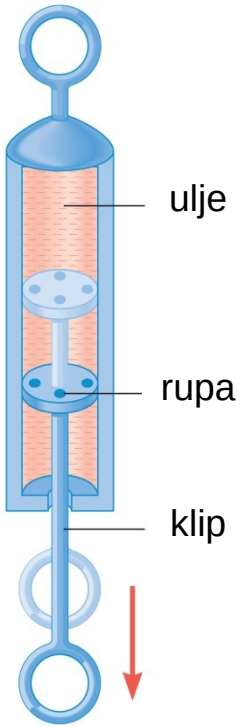

ovjes

(b)

WILEY
Copyright © 2015 John Wiley & Sons, Inc. All rights reserved.

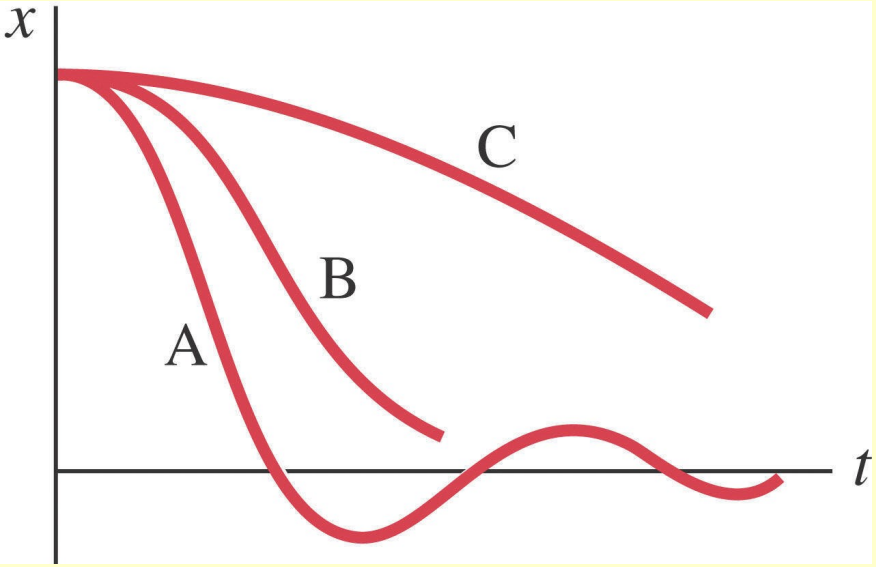

A) prigušeno titranje

B) kritično prigušenje

C) preveliko prigušenje

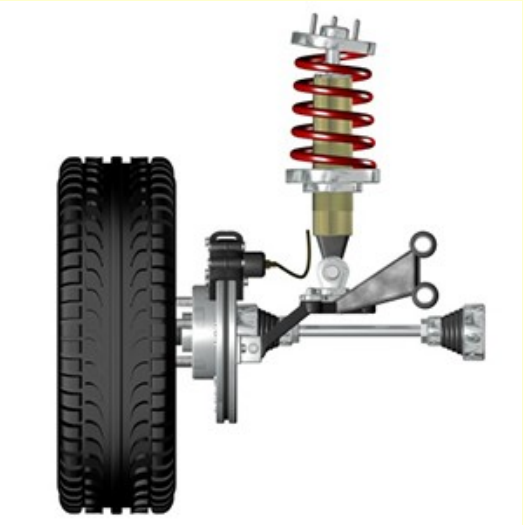

primjena kritičnog prigušenja

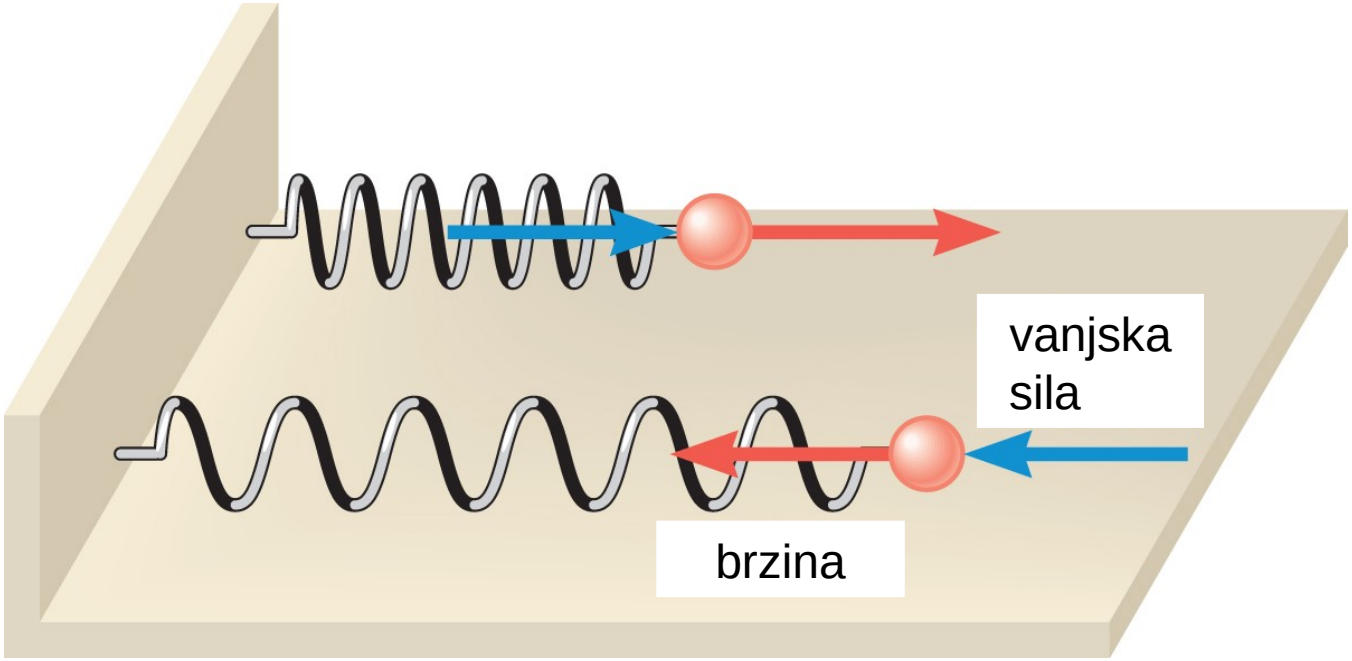

Prisilno harmonijsko gibanje je gibanje pri kojem na titrajni sustav cijelo vrijeme djeluje peroidična vanjska sila.

U ovom slučaju vanjska sila ima istu frekvenciju kao i titrajni sustav te isti smjer i orijentaciju kao i brzina tijela koje titra.

WILEY
Copyright © 2015 John Wiley & Sons, Inc. All rights reserved.

REZONANCIJA

Rezonancija je pojava pri kojoj periodična sila uzrokuje prijenos velike energije titrajnom sustavu, što se očituje velikim porastom amplitude.

Rezonancija nastaje kad se frekvencija vanjske sile slaže s vlastitom frekvencijom titrajnog sustava.

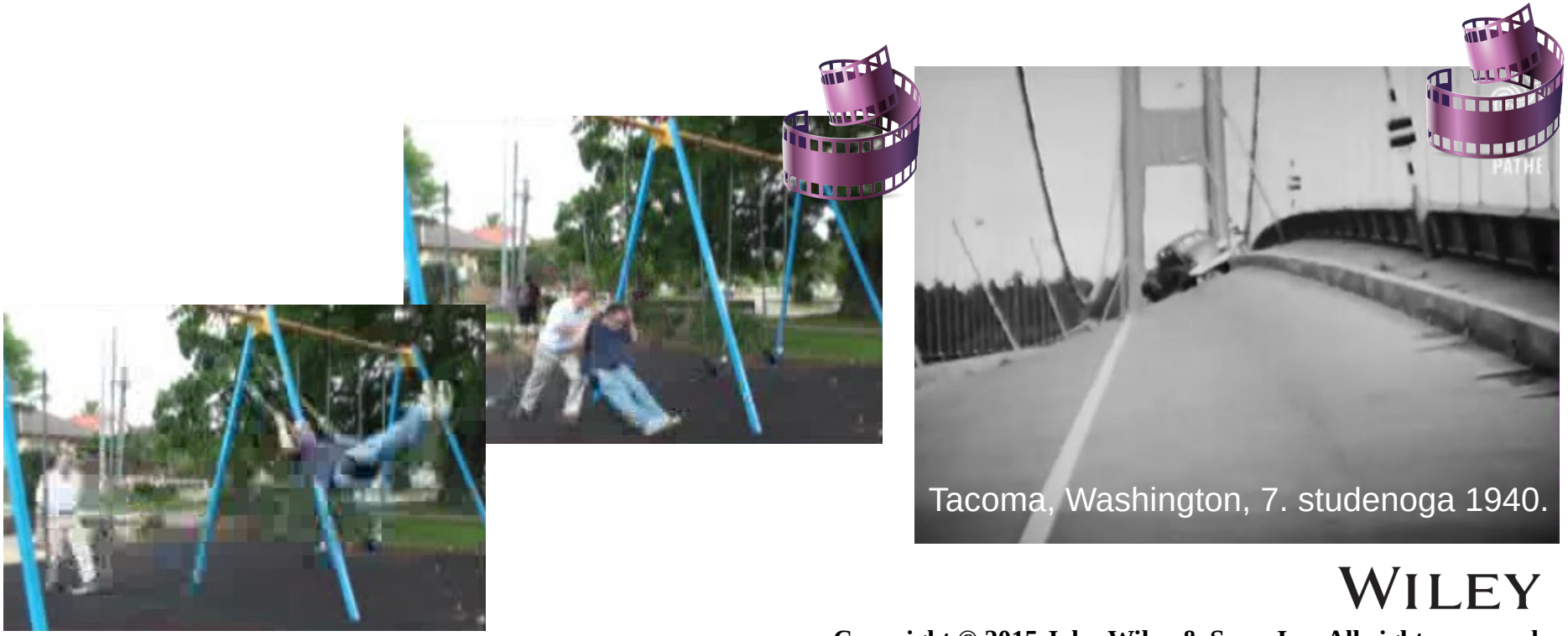

Tacoma, Washington, 7. studenoga 1940.

WILEY
Copyright © 2015 John Wiley & Sons, Inc. All rights reserved.

REZONANCIJA

Rezonancija je pojava pri kojoj periodična sila uzrokuje prijenos velike energije titrajnom sustavu, što se očituje velikim porastom amplitude.

Rezonancija nastaje kad se frekvencija vanjske sile slaže s vlastitom frekvencijom titrajnog sustava.

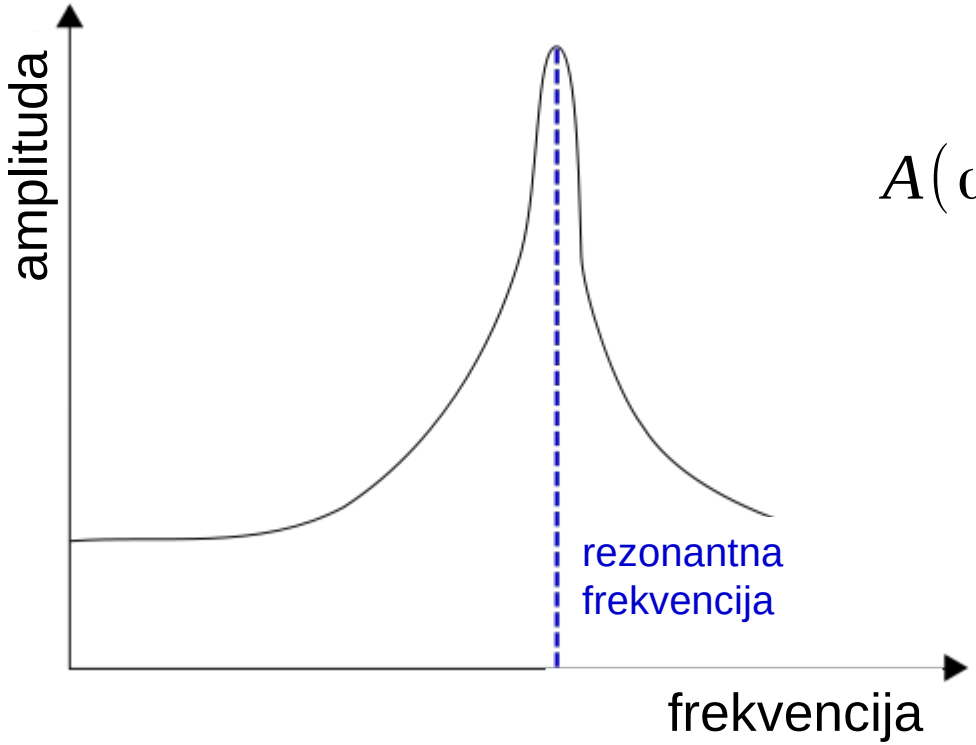

$$A(\omega) = \frac{F_0}{m\sqrt{(\omega_0^2 - \omega^2)^2 + 4\delta^2\omega^2}}$$

WILEY
Copyright © 2015 John Wiley & Sons, Inc. All rights reserved.

10.7 Elastična deformacija

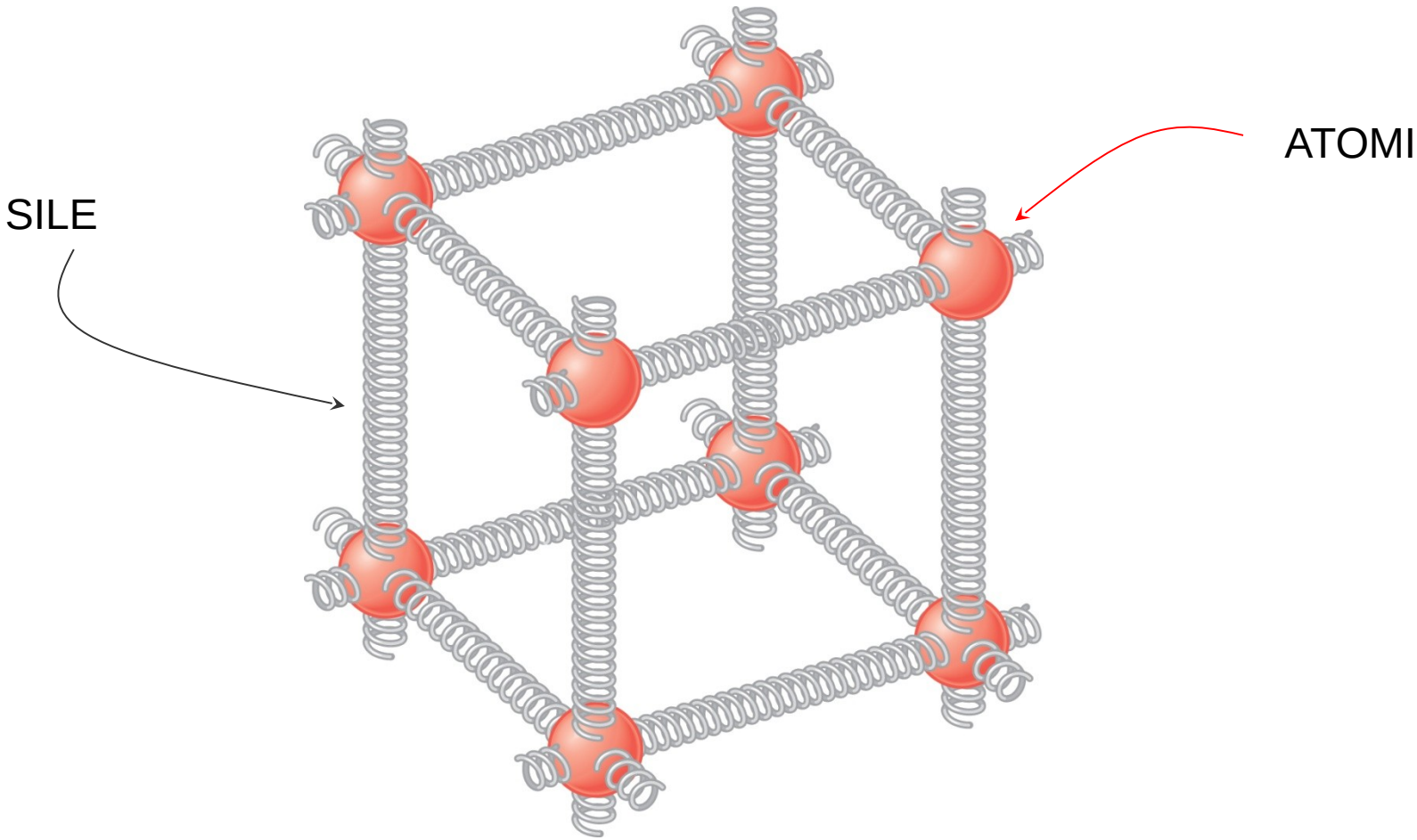

Zbog ovih "opruga" na atomskom nivou, materijali se nastoje vratiti u početno stanje nakon što vanjska sila više ne djeluje.

WILEY
Copyright © 2015 John Wiley & Sons, Inc. All rights reserved.

RASTEZANJE, STEZANJE I YOUNGOVI MODULI

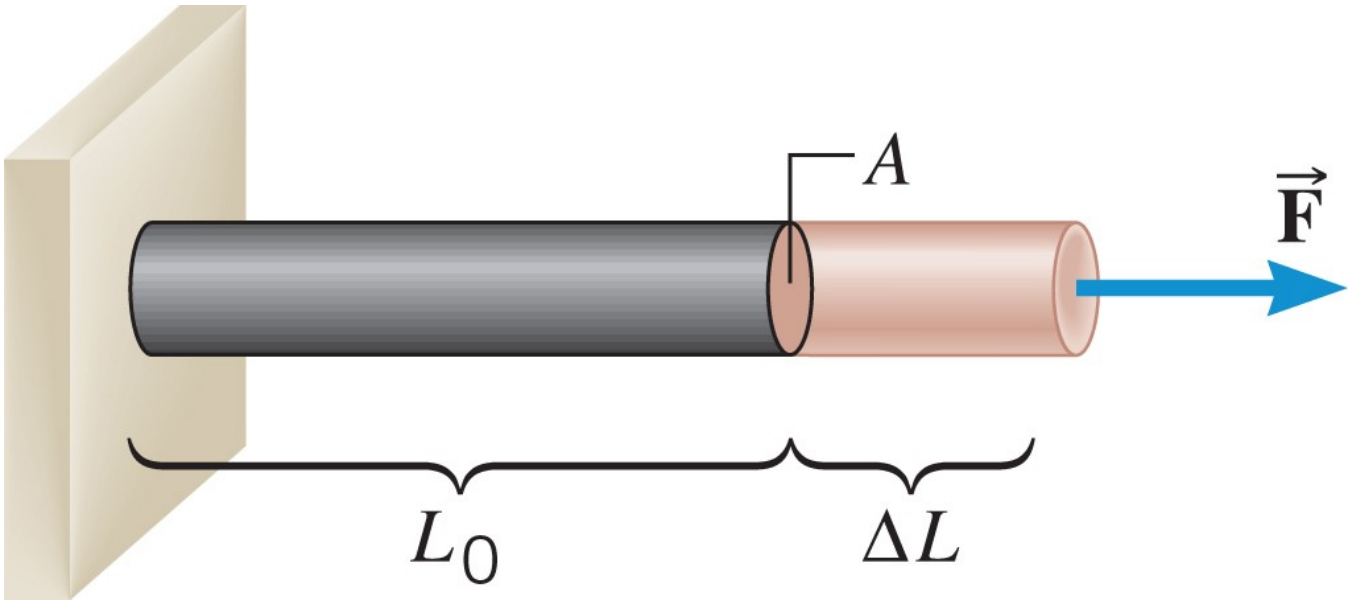

$$F = Y\left(\frac{\Delta L}{L_0}\right)A$$

Youngovi moduli imaju istu jedinicu kao i tlak: N/m^2

WILEY
Copyright © 2015 John Wiley & Sons, Inc. All rights reserved.

Table 10.1 Values for the Young's Modulus of Solid Materials

Material	Young's Modulus Y (N/m^2)
Aluminum	6.9×10^{10}
Bone	
Compression	9.4×10^{9}
Tension	1.6×10^{10}
Brass	9.0×10^{10}
Brick	1.4×10^{10}
Copper	1.1×10^{11}
Mohair	2.9×10^{9}
Nylon	3.7×10^{9}
Pyrex glass	6.2×10^{10}
Steel	2.0×10^{11}
Teflon	3.7×10^{8}
Titanium	1.2×10^{11}
Tungsten	3.6×10^{11}

WILEY
Copyright © 2015 John Wiley & Sons, Inc. All rights reserved.

Primjer 12 Stezanje kostiju

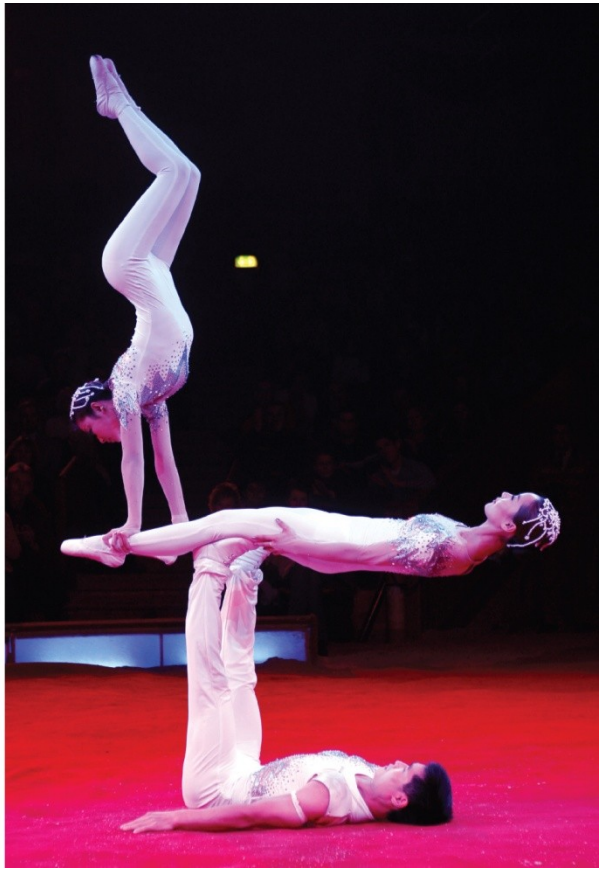

U cirkuskoj točki, akrobat nogama drži ukupnu težinu 1080 N. Svaka njegova bedrena kost ima duljinu 0,55 m i prosječni poprečni presjek $7{,}7 \cdot 10^{-4}$ m^2. Koliko se stisne svaka bedrena kost pod tom težinom?

Uwe Lein/©AP/Wide World Photos

WILEY
Copyright © 2015 John Wiley & Sons, Inc. All rights reserved.

10.7 Elastična deformacija

$$F = Y\left(\frac{\Delta L}{L_0}\right)A$$

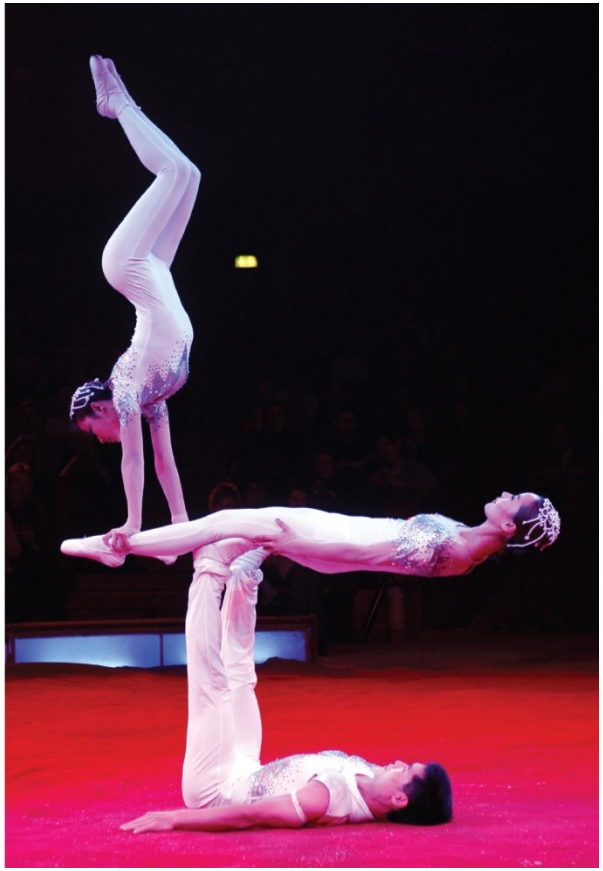

Uwe Lein/©AP/Wide World Photos

$$\Delta L = \frac{F\,L_0}{Y\,A} = \frac{1080\,\mathrm{N}\cdot 0{,}55\,\mathrm{m}}{9{,}4\cdot 10^{9}\,\mathrm{Nm}^{-2}\cdot 2\cdot 7{,}7\cdot 10^{-4}\,\mathrm{m}^{2}} = 0{,}041\,\mathrm{mm}$$

WILEY

Copyright © 2015 John Wiley & Sons, Inc. All rights reserved.

SMICANJE I MODULI SMICANJA

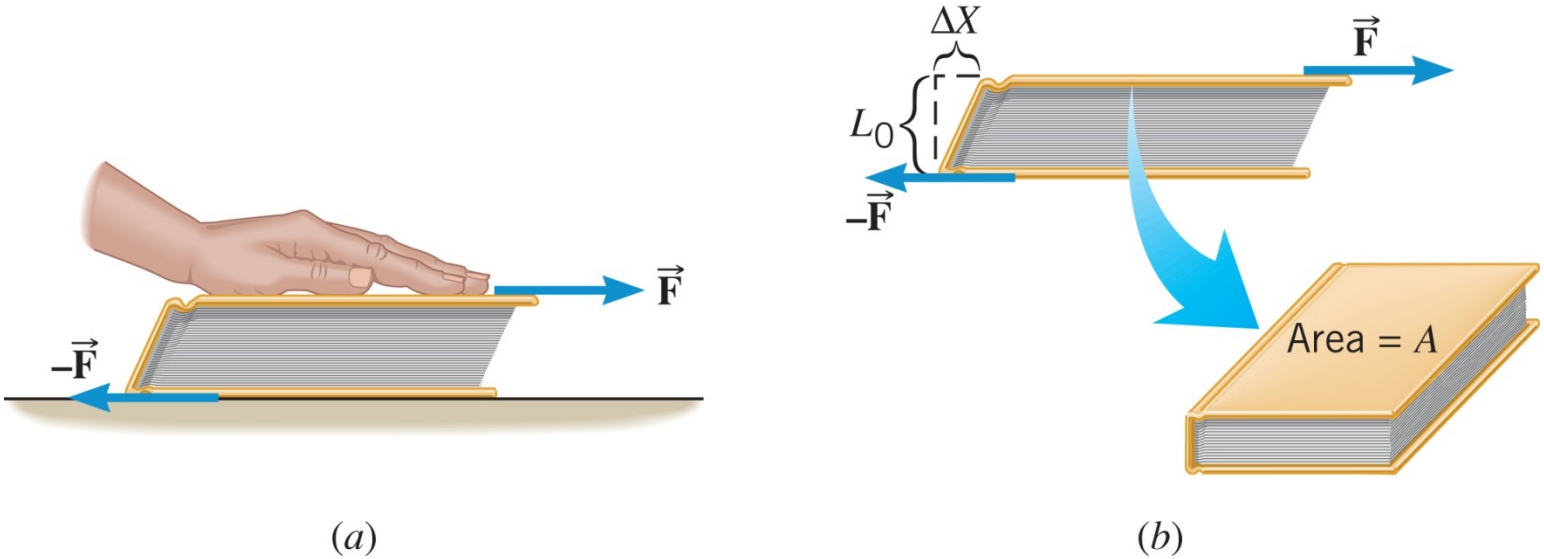

$$F = S\left(\frac{\Delta x}{L_0}\right)A$$

Moduli smicanja imaju istu jedinicu kao i tlak: N/m²

WILEY
Copyright © 2015 John Wiley & Sons, Inc. All rights reserved.

10.7 Elastična deformacija

Table 10.2 Values for the Shear Modulus of Solid Materials

Material	Shear Modulus S (N/m^2)
Aluminum	2.4×10^{10}
Bone	1.2×10^{10}
Brass	3.5×10^{10}
Copper	4.2×10^{10}
Lead	5.4×10^{9}
Nickel	7.3×10^{10}
Steel	8.1×10^{10}
Tungsten	1.5×10^{11}

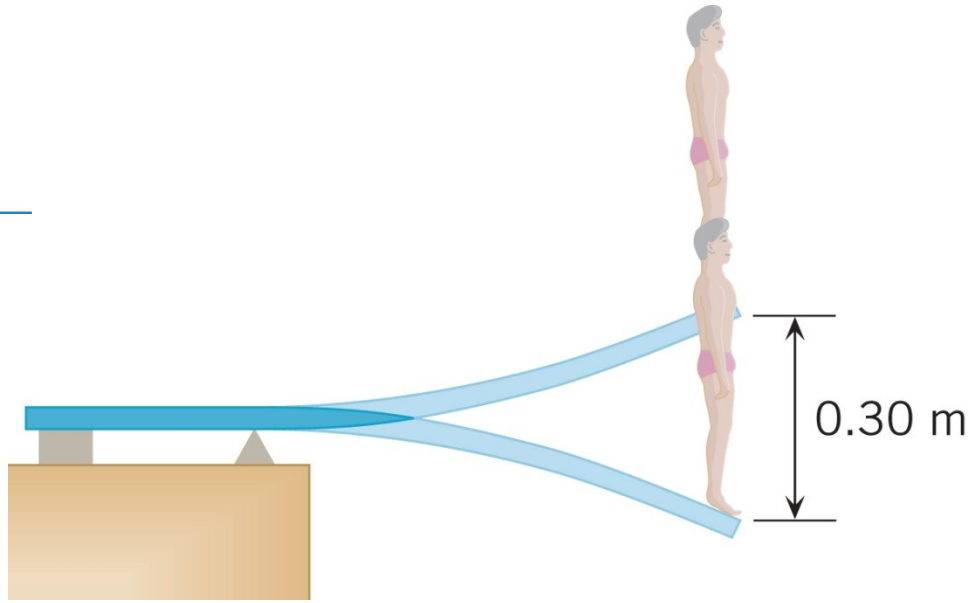

WILEY
Copyright © 2015 John Wiley & Sons, Inc. All rights reserved.

Primjer 14 J-E-L-L-O

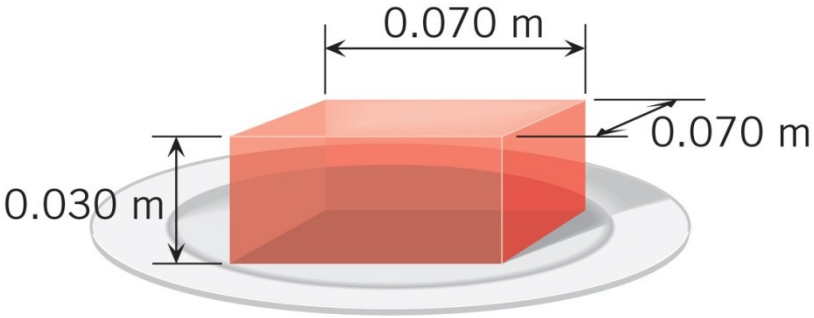

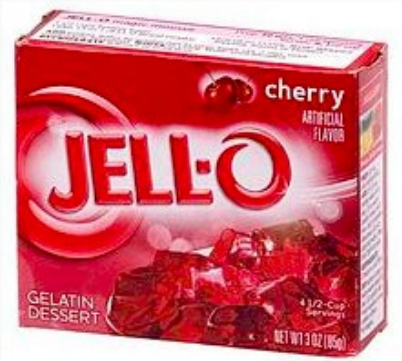

You push tangentially across the top surface with a force of 0.45 N. The top surface moves a distance of 6.0 mm relative to the bottom surface. What is the shear modulus of Jell-O?

(a)

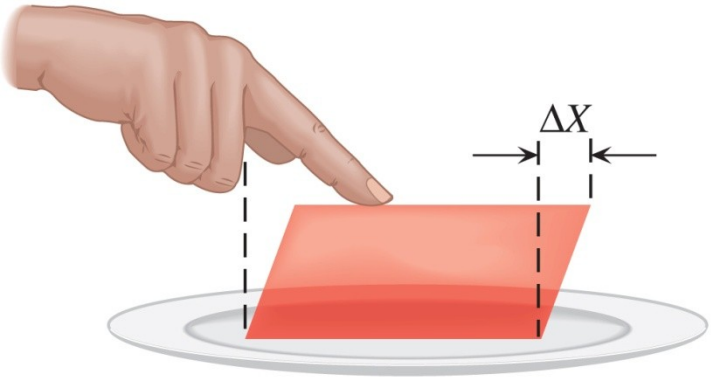

Jell-O /ˈdʒeləʊ/

Cherry flavor, produced by Kraft Foods

Type	Gelatin desserts, puddings
Course	Dessert
Place of origin	United States
Region or state	LeRoy, New York
Creator	Pearle Wait
Invented	1897

$$F = S\left(\frac{\Delta x}{L_0}\right)A$$

$$S = \frac{F L_0}{A \Delta x}$$

(b)

WILEY
Copyright © 2015 John Wiley & Sons, Inc. All rights reserved.

10.7 Elastična deformacija

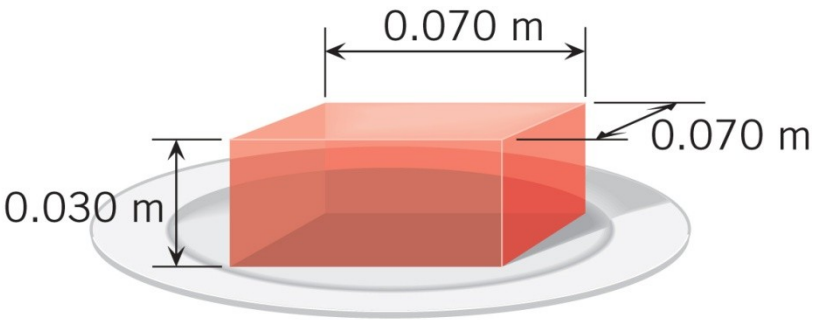

(a)

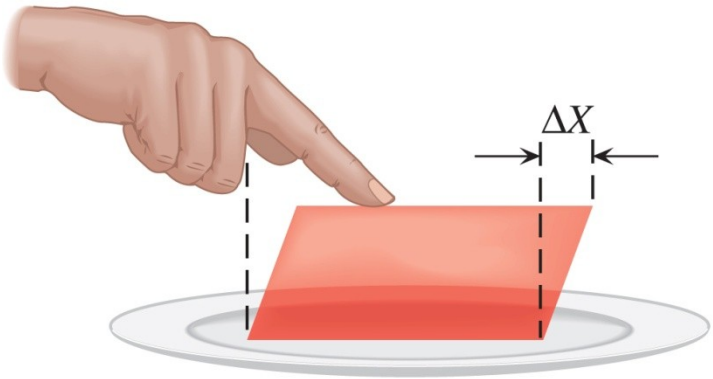

$$S = \frac{F\,L_0}{A\,\Delta x}$$

(b)

$$S = \frac{F\,L_0}{A\,\Delta x} = \frac{0{,}45\,\mathrm{N}\cdot 0{,}03\,\mathrm{m}}{(0{,}07\,\mathrm{m})^2\cdot 6{,}0\cdot 10^{-3}\,\mathrm{m}} = 460\,\mathrm{Nm}^{-2}$$

WILEY
Copyright © 2015 John Wiley & Sons, Inc. All rights reserved.

VOLUMNE DEFORMACIJE I VOULMNI MODULI

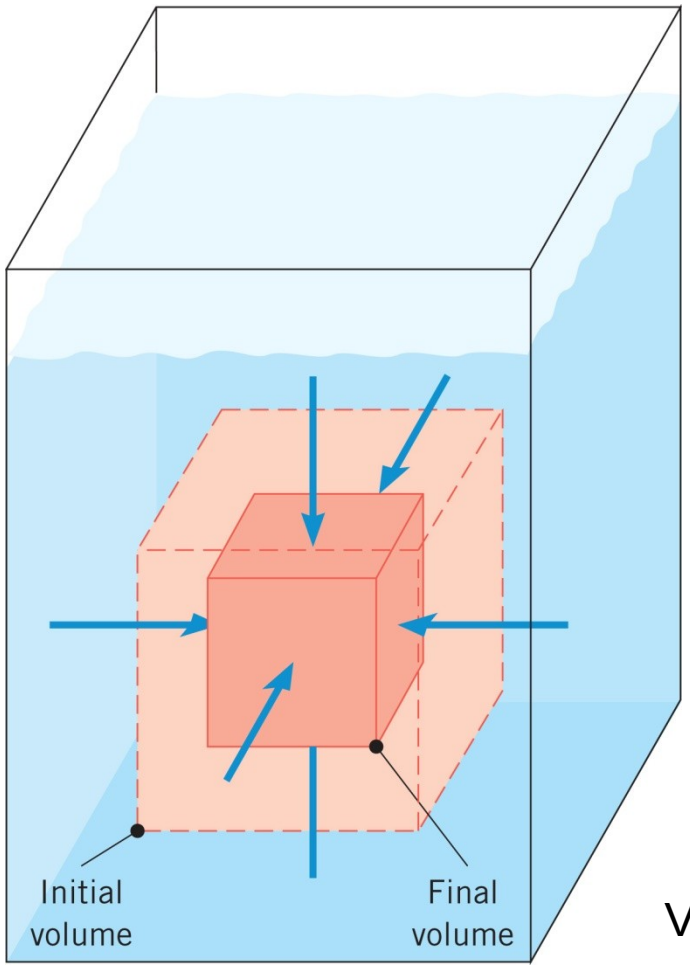

$$\Delta P = -B\left(\frac{\Delta V}{V_0}\right)$$

Volumni moduli imaju istu jedinicu kao i tlak: N/m^2

WILEY
Copyright © 2015 John Wiley & Sons, Inc. All rights reserved.

Table 10.3 Values for the Bulk Modulus of Solid and Liquid Materials

Material	Bulk Modulus B [N/m^2 (=Pa)]
Solids	
Aluminum	7.1×10^{10}
Brass	6.7×10^{10}
Copper	1.3×10^{11}
Diamond	4.43×10^{11}
Lead	4.2×10^{10}
Nylon	6.1×10^{9}
Osmium	4.62×10^{11}
Pyrex glass	2.6×10^{10}
Steel	1.4×10^{11}
Liquids	
Ethanol	8.9×10^{8}
Oil	1.7×10^{9}
Water	2.2×10^{9}

WILEY
Copyright © 2015 John Wiley & Sons, Inc. All rights reserved.

Općenito, veličinu $\frac{F}{A}$ nazivamo **naprezanjem**.

Promjenu veličine podijeljenu s početnom veličinom nazivamo **relativnom deformacijom**:

$$\frac{\Delta V}{V_0} \qquad \frac{\Delta L}{L_0} \qquad \frac{\Delta x}{L_0}$$

HOOKEOV ZAKON

Naprezanje je proporcionalno relativnoj deformaciji.

Relativna deformaca je bezdimenzijska veličina.

Jedinica SI naprezanja: N/m^2

WILEY

Copyright © 2015 John Wiley & Sons, Inc. All rights reserved.

10.8 Naprezanje, relativna deformacija i Hookeov zakon

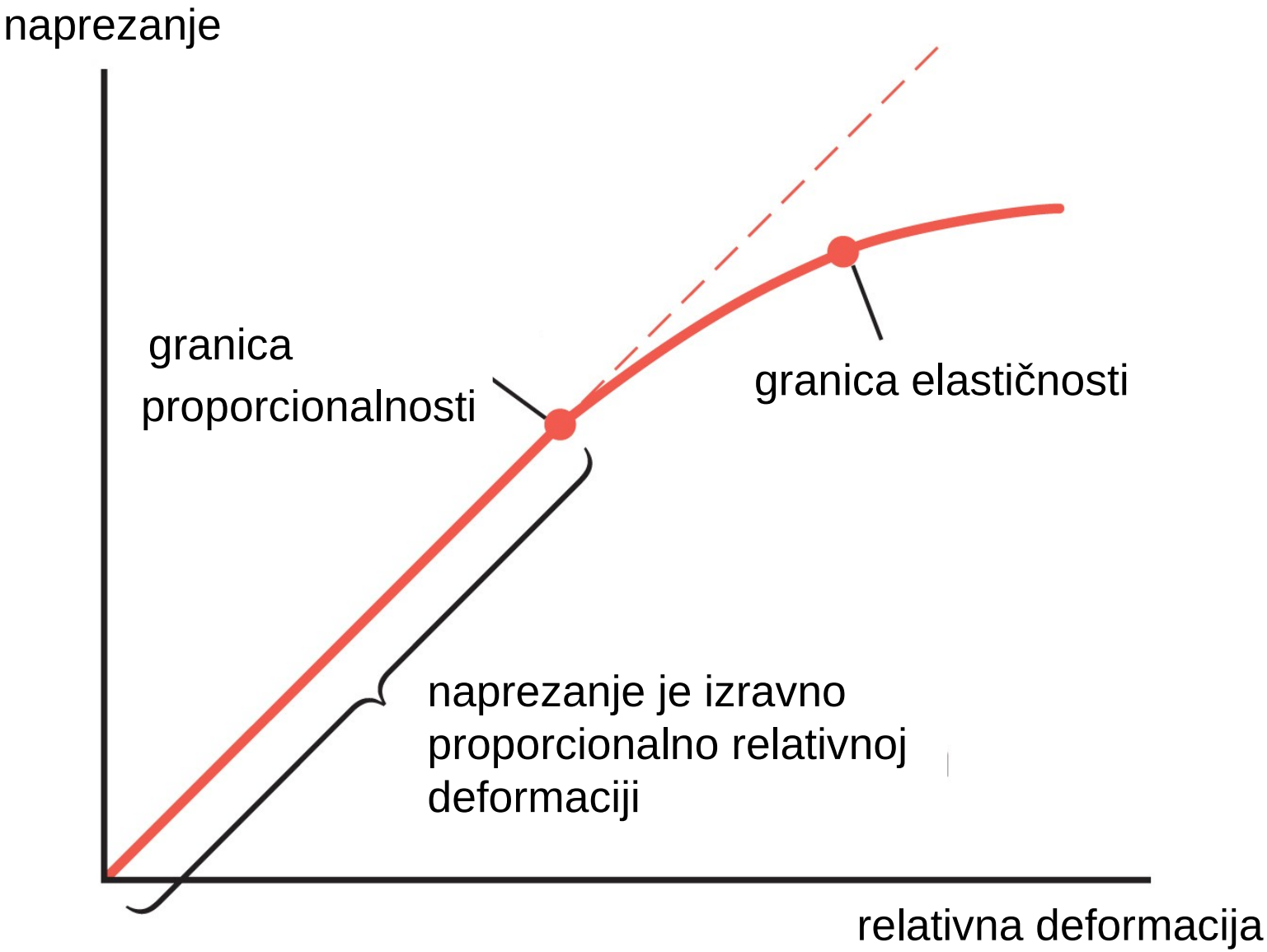

WILEY
Copyright © 2015 John Wiley & Sons, Inc. All rights reserved.

ZADACI ZA VJEŽBU

1.

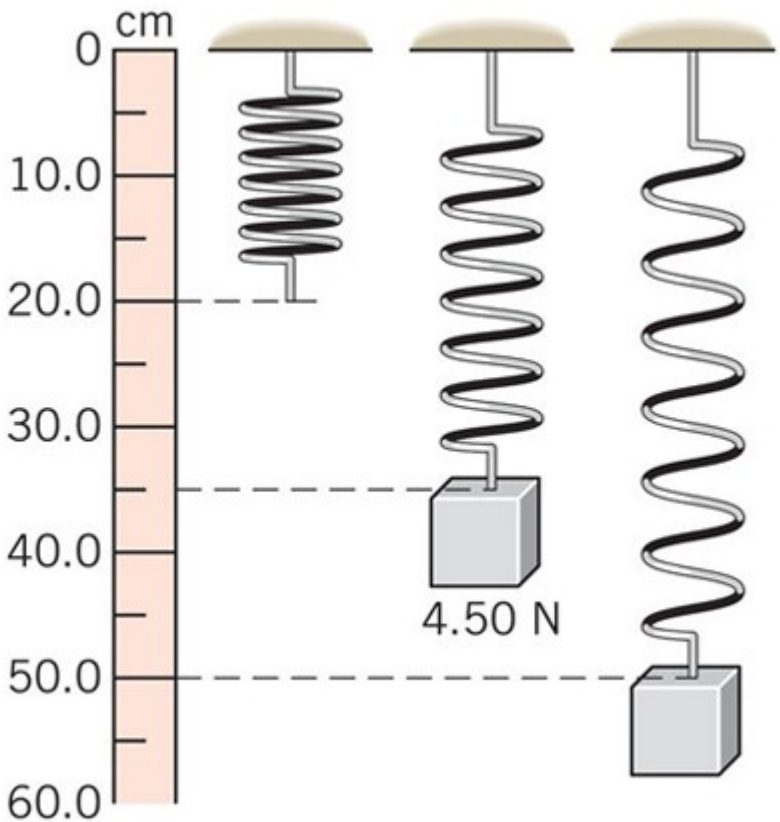

Slika prikazuje tri identične opruge koje vise sa stropa. Prva je neopterećena, a na drugoj visi teret težine 4,50 N. Teret nepoznate težine obješen je na treću oprugu. Odredite: (a) konstantu opruge; (b) težinu tereta na trećoj opruzi.
   RJEŠENJE: (a) 30,0 N/m; (b) 9,00 N

WILEY
Copyright © 2015 John Wiley & Sons, Inc. All rights reserved.

ZADACI ZA VJEŽBU

2. Kad osoba težine 670 N stane na kućnu vagu opruga te vage sabije se 0,79 cm. (a) Koliko iznosi konstanta opruge? (b) Koliko je teška druga osoba koja oprugu te vage sabije 0,34 cm?
   RJEŠENJE: 8,5 10^4 N/m; 290 N

3.

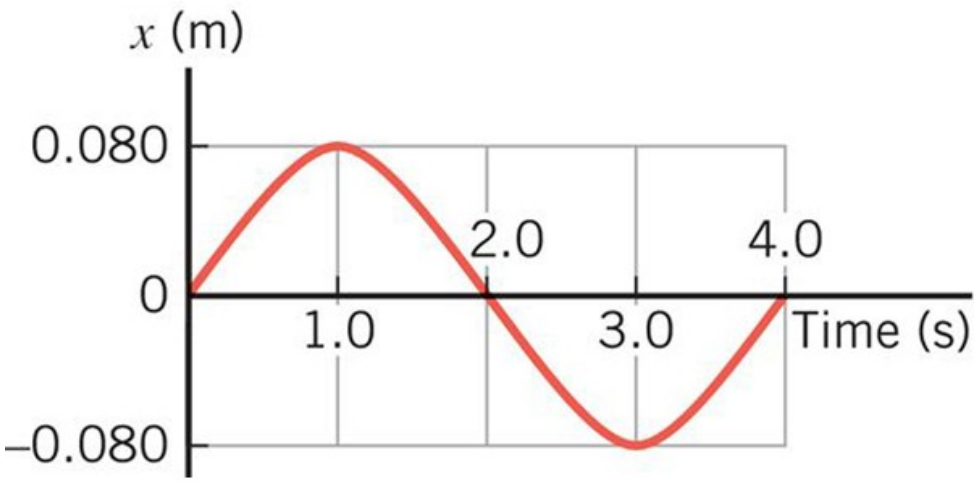

Tijelo mase 0,80 kg visi na opruzi i harmonijski titra. Slika prikazuje otklon kao funkciju vremena. Odredite: (a) amplitudu; (b) kutnu frekvenciju; (c) konstantu opruge; (d) brzinu tijela za t = 1,0 s; (e) iznos akceleracije tijela za t = 1,0 s.
   RJEŠENJE: (a) 0,080 m; (b) 1,6 rad/s; (c) 2,0 N/m; (d) 0; (e) 0,20 m/s²

WILEY
Copyright © 2015 John Wiley & Sons, Inc. All rights reserved.

ZADACI ZA VJEŽBU

4. Kad se objekt mase 2,8 kg objesi na kraj opruge opruga se istegne 0,018 m. Koliku masu treba objesiti na tu oprugu da bi ona titrala frekvencijom od 3,0 Hz?
   RJEŠENJE: 4,4 kg

5. Metalna kuglica mase 0,60 kg titra obješena na oprugu. Kad se opruga rastegne od 0,12 m do 0,23 m (s obzirom na duljinu neopterećene opruge), brzina se smanji s 5,70 na 4,80 m/s. Koliko iznosi konstanta opruge?
   RJEŠENJE: 180 N/m

6. Astronauti na nekom dalekom planetu koriste njihalo duljine 1,2 m. Njihalo harmonijski titra i napravi 100 titraja za 280 s. Odredite iznos gravitacijskog ubrzanja na tom planetu.
   RJEŠENJE: 6,0 m/s^2

7. Puni čelični valjak postavljen je, jednom svojom bazom, na pod. Visina valjka je 3,6 m, a polumjer 65 cm. Kad se na gornju bazu valjka stavi teret, valjak se stisne za iznos $5{,}7 \cdot 10^{-7}$ m. Koliko je težak teret?
   RJEŠENJE: $4{,}2 \cdot 10^4$ N

WILEY
Copyright © 2015 John Wiley & Sons, Inc. All rights reserved.

ZADACI ZA VJEŽBU

8.

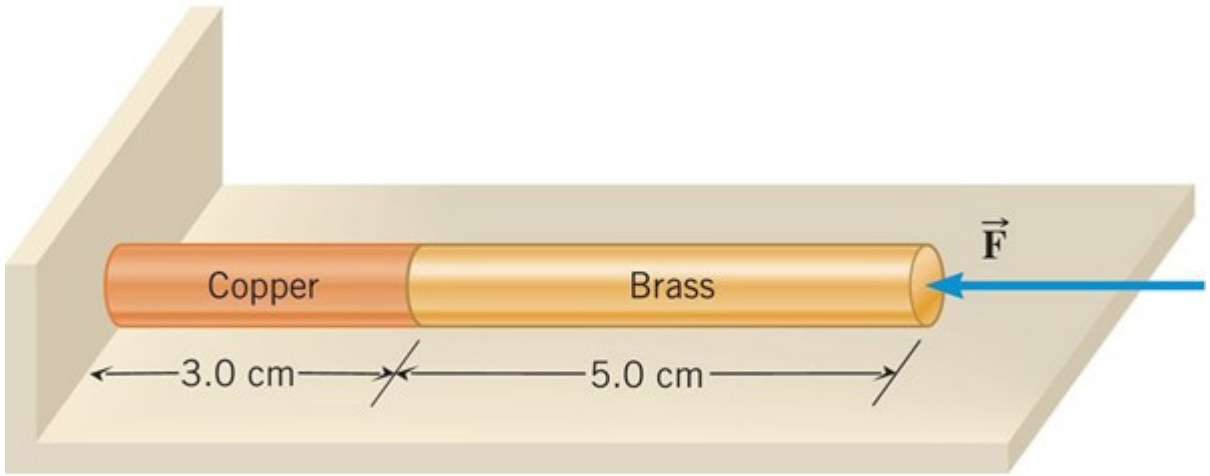

Bakreni i mjedeni valjak postavljeni su jedan do drugog, kao na slici. Svaki od valjaka ima polumjer 0,25 cm. Slobodni kraj mjedenog valjka pritisnut je silom od 6500 N. Za koji se iznos cijeli sustav skrati?
   RJEŠENJE: $2{,}7 \cdot 10^{-4}$ m

WILEY
Copyright © 2015 John Wiley & Sons, Inc. All rights reserved.

ZADACI ZA VJEŽBU

9. Pauk mase 1,0 g visi na svojoj niti koja ima Youngov modul $4{,}5 \cdot 10^9$ N/m^2 i polumjer $13 \cdot 10^{-6}$ m. Pretpostavite da čovjek mase 95 kg visi na aluminijskoj žici. Koji polumjer mora imati ta žica da bi njezina relativna deformacija bila ista kao kod paukove niti?
   RJEŠENJE: 1,0 mm

10.

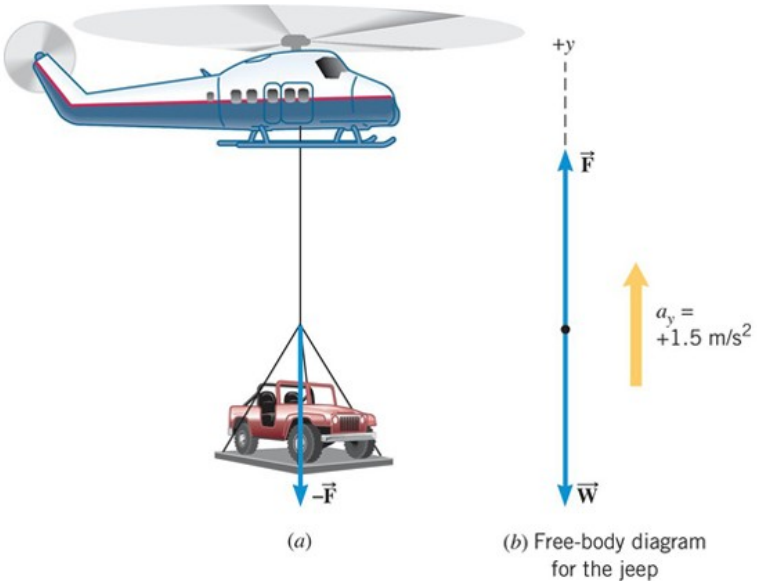

Helikopter, pomoću čelične sajle, podiže terenca mase 2100 kg. Neopterećena sajla dugačka je 16 m, a njezin je polumjer 5 mm. Koliko je produljenje sajle ako se helikopter podiže ubrzanjem od 1,5 m/s^2?
    RJEŠENJE: 2,4 cm

WILEY
Copyright © 2015 John Wiley & Sons, Inc. All rights reserved.

PITANJA ZA PONAVLJANJE

1. Titranje
2. Elastična sila
3. Jednostavno harmonijsko gibanje
4. Amplituda, period i frekvencija
5. Elastična potencijalna energija
6. Period matematičkog njihala i period fizičkog njihala
7. Prigušeno titranje
8. Prisilno titranje
9. Rezonancija
10. Hookeov zakon